УДК 373.2
ББК 74.102
В68

Волох, Алла Владимировна.

В68 Годовой курс занятий с детьми 4—5 лет / А. В. Волох. — Москва : Эксмо, 2023. — 128 с. : ил. — (Годовой курс занятий с детьми).

ISBN 978-5-04-170680-7

Основная цель пособия — умственное развитие ребёнка от 4 до 5 лет. Выполняя увлекательные развивающие задания, ребёнок закрепит навык счёта; научится складывать буквы в слоги и сравнивать предметы по различным признакам; сможет развить мелкую моторику, логику, внимание, мышление, расширить кругозор и словарный запас. Для поддержания постоянного интереса ребёнка к занятиям и наиболее эффективного усвоения материала в книге представлены стихотворения и сказка.

Адресовано неравнодушным родителям четырёхлетних детей, воспитателям, гувернерам для интеллектуального развития ребенка, как дома, так и в ДОУ.

УДК 373.2
ББК 74.102

ISBN 978-5-04-170680-7

© Волох А.В., 2022
© ООО «Айдиономикс», 2023
© Оформление. ООО «Издательство «Эксмо», 2023

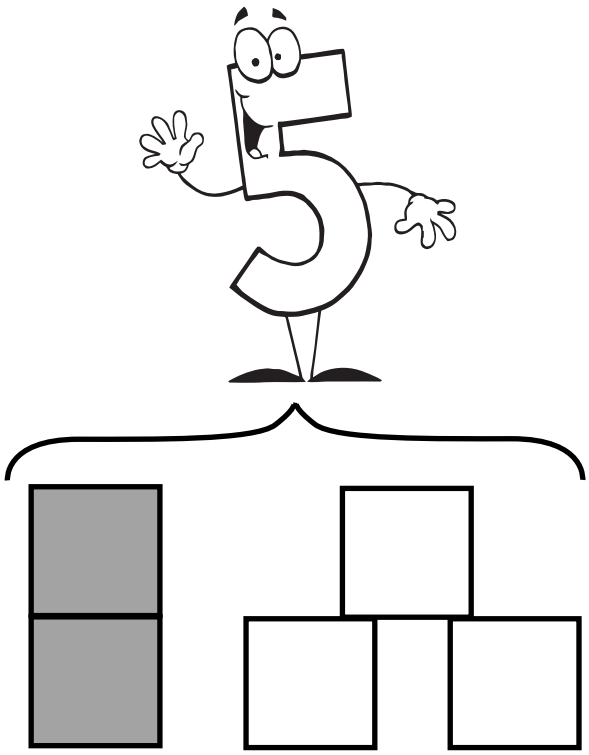

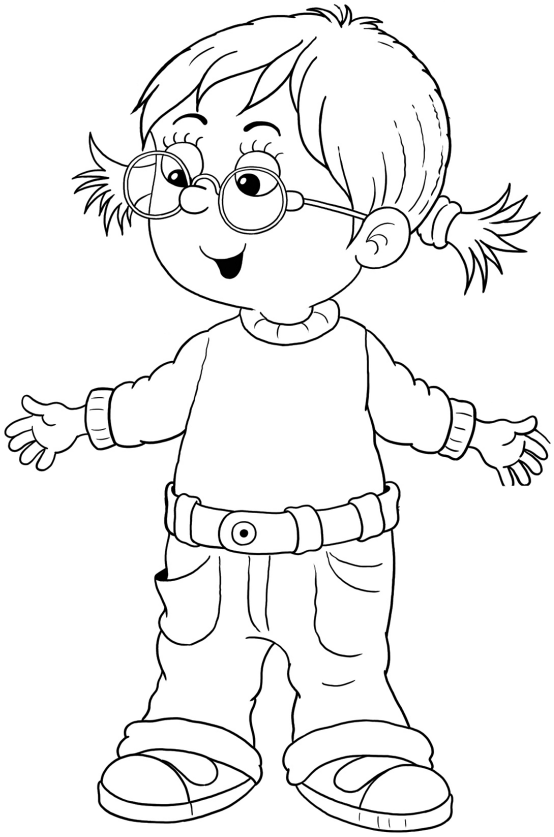

СЧЁТ

ДО

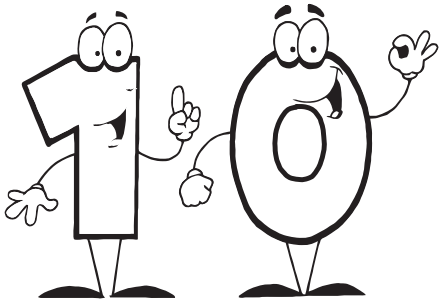

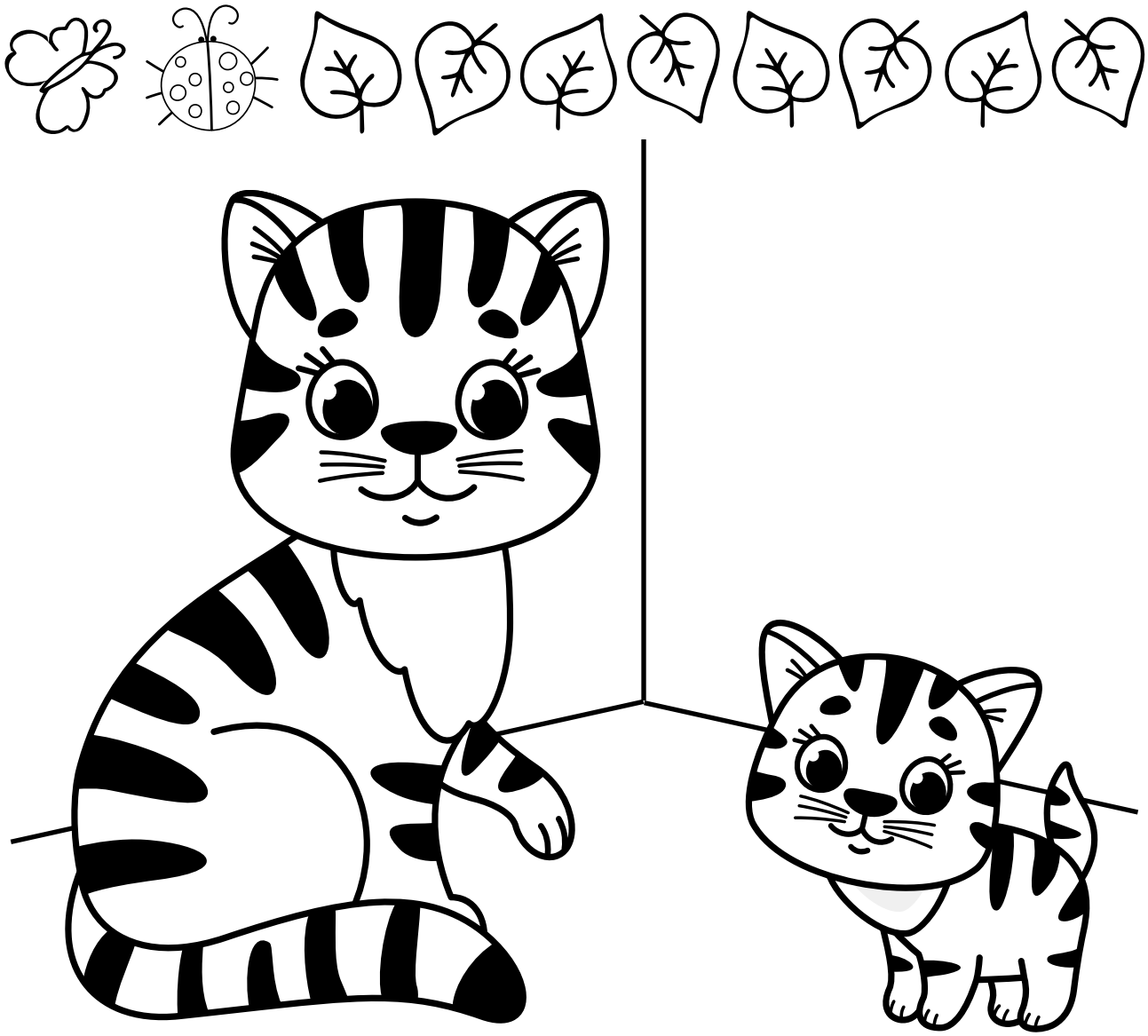

2 кота в сарай пришли,
Но мышей в нём не нашли.
Провели там весь денёк
Папа кот и кот-сынок.

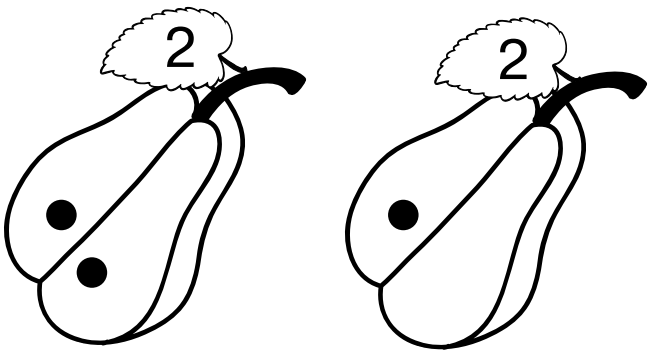

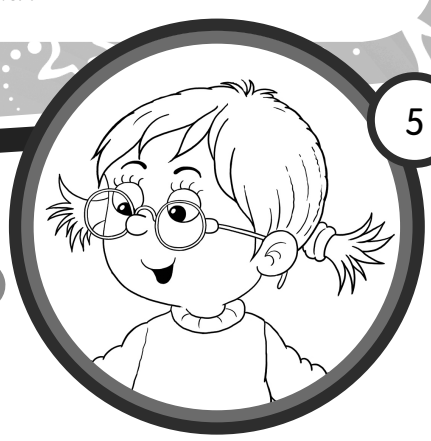

Сосчитай животных. Покажи столько пальчиков, сколько котов изображено на рисунке.

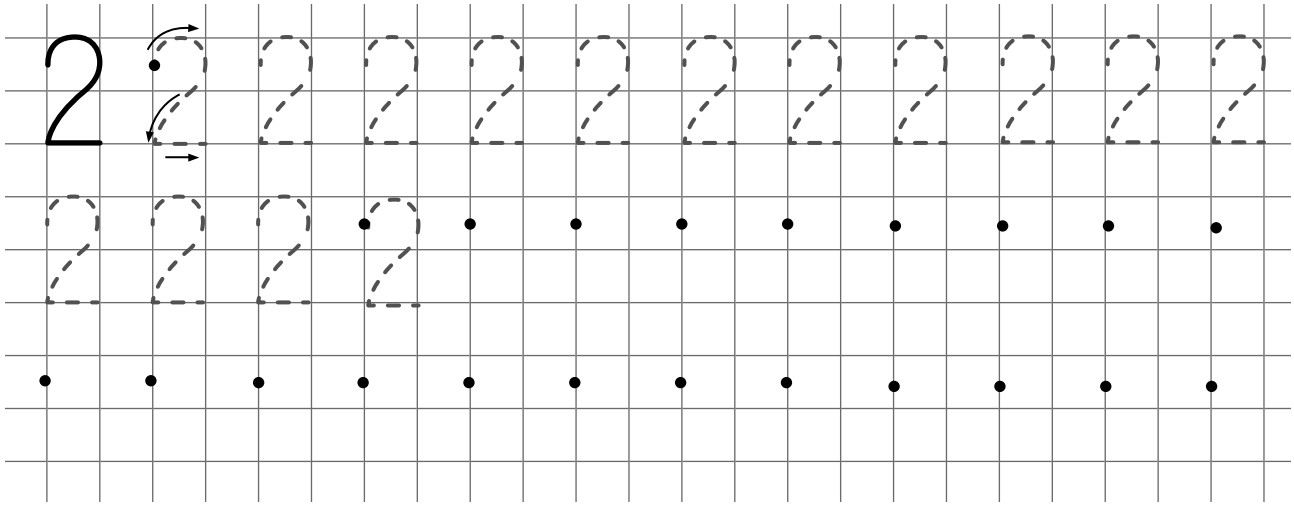

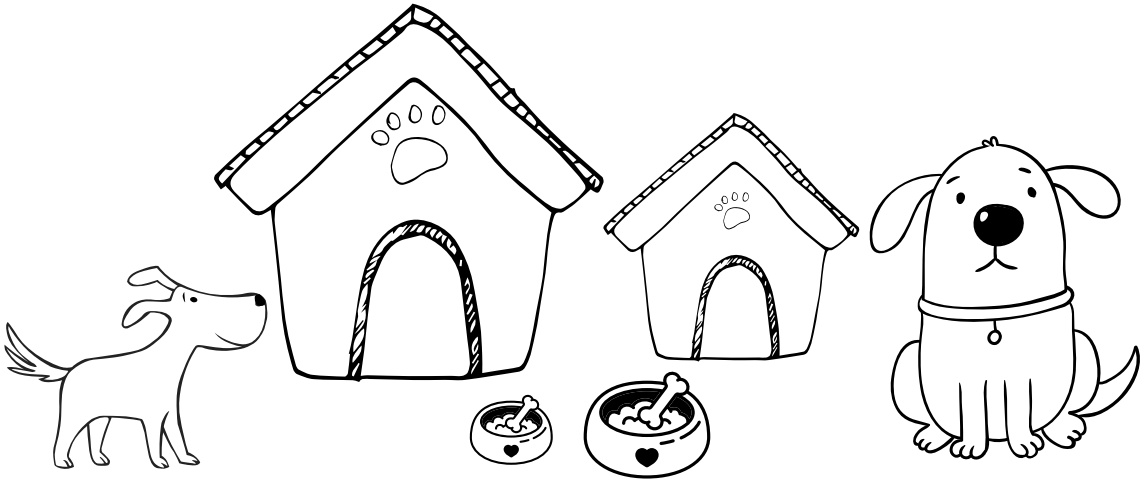

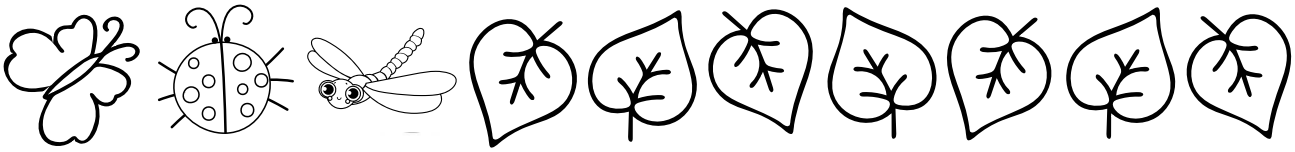

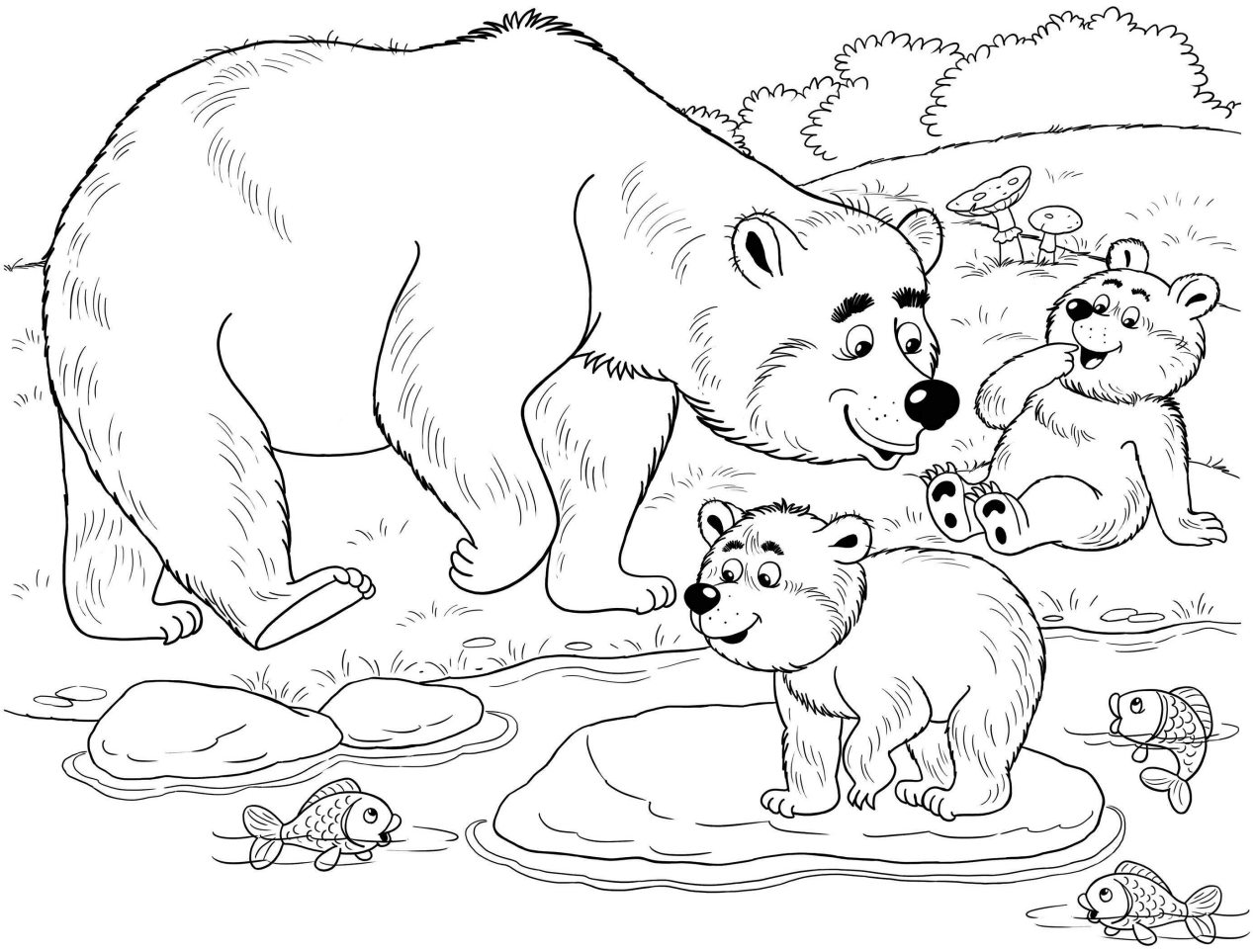

Дорисуй точки на каждой груше так, чтобы при их сложении получилось число, написанное на листьях. Сколько собак ты видишь на рисунке? Где чья конура, миска?

3

3 медведя добродушных
Ловят рыбок непослушных.
Малышу покажет папа,
Как важна в рыбалке лапа.

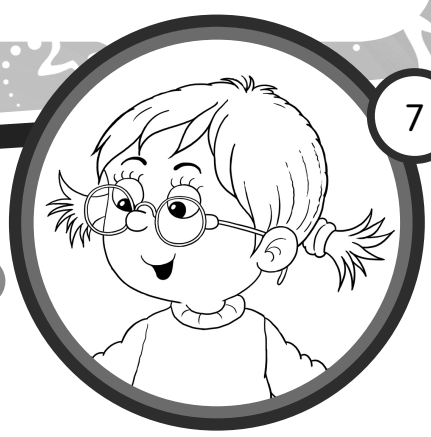

Сосчитай животных. Покажи столько пальчиков, сколько медведей изображено на рисунке.

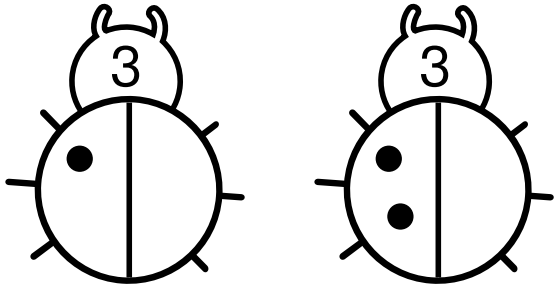

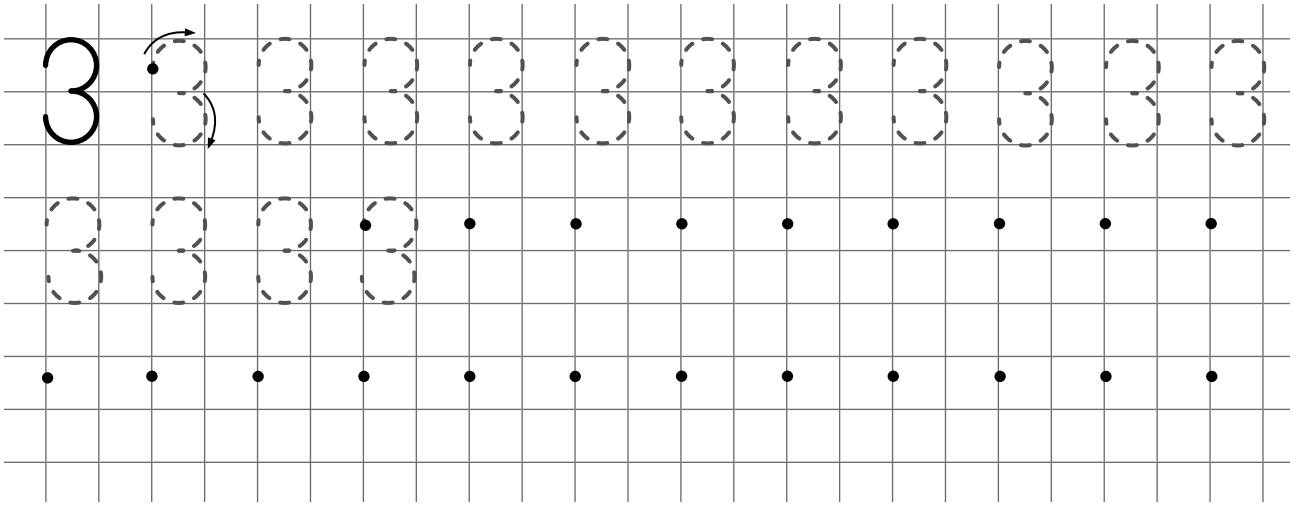

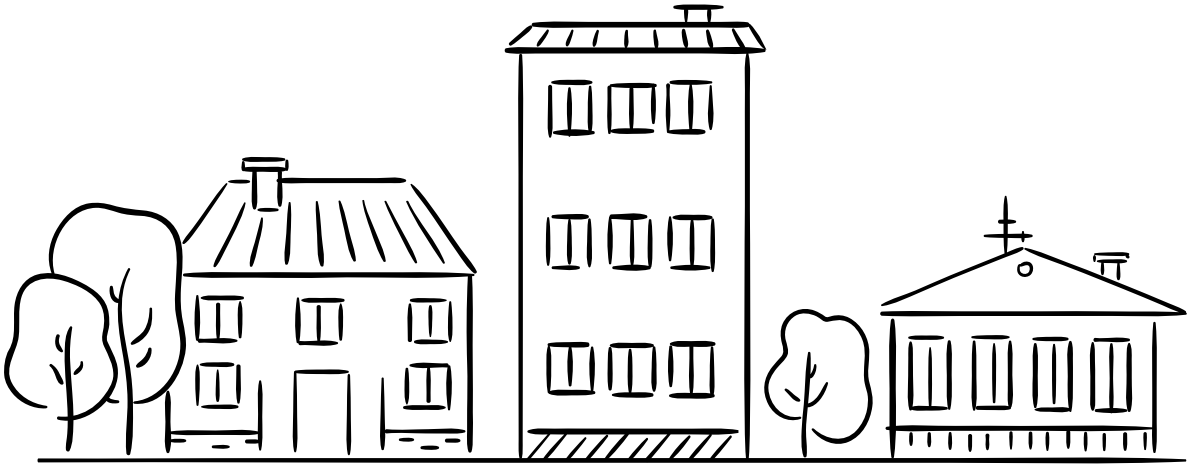

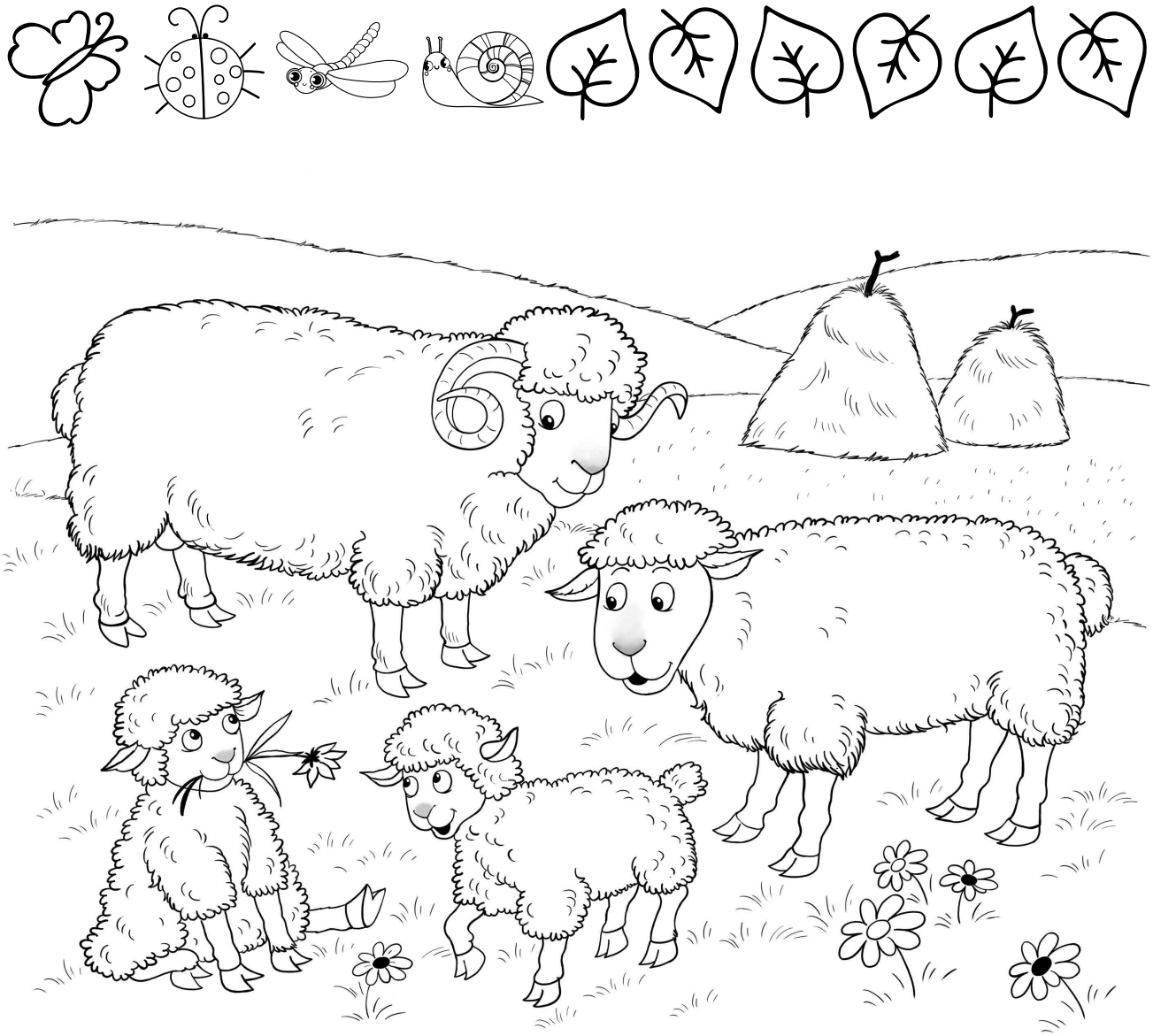

Дорисуй точки на каждом насекомом так, чтобы при их сложении получилось указанное число. Сколько домов ты видишь на рисунке? В каком из них больше всего этажей?

Ч

Спорят Ч овечки,
Кто шерстяные колечки
Сможет за день сосчитать,
Выпрямить и расчесать.

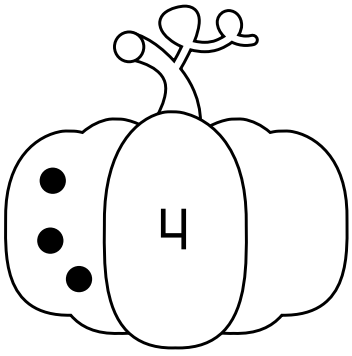

Сосчитай животных. Покажи столько пальчиков, сколько животных изображено на рисунке.

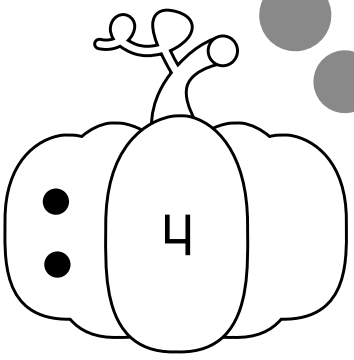

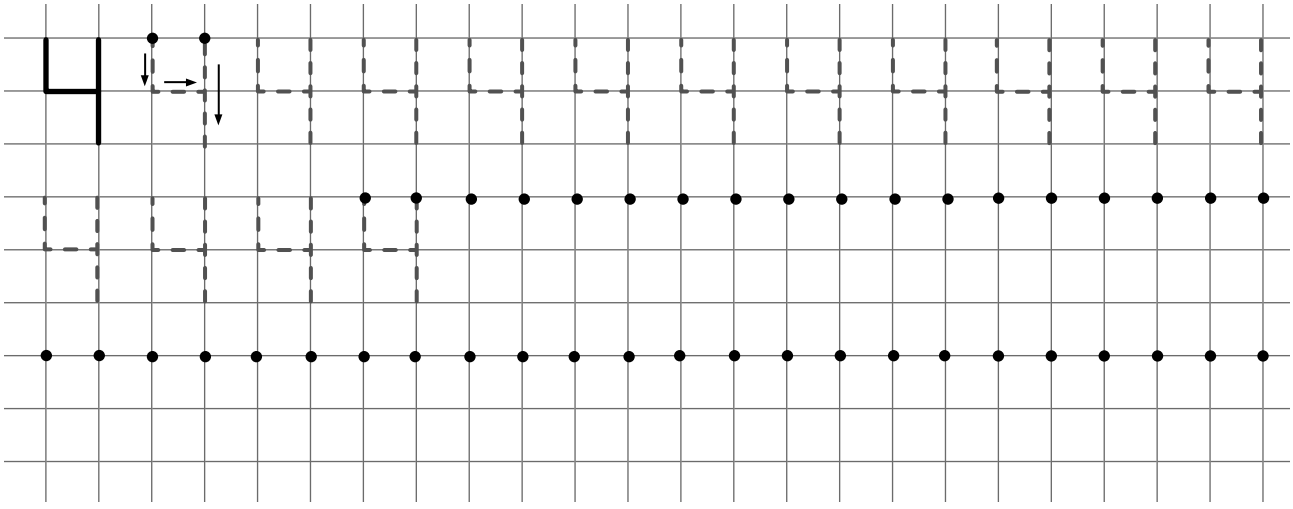

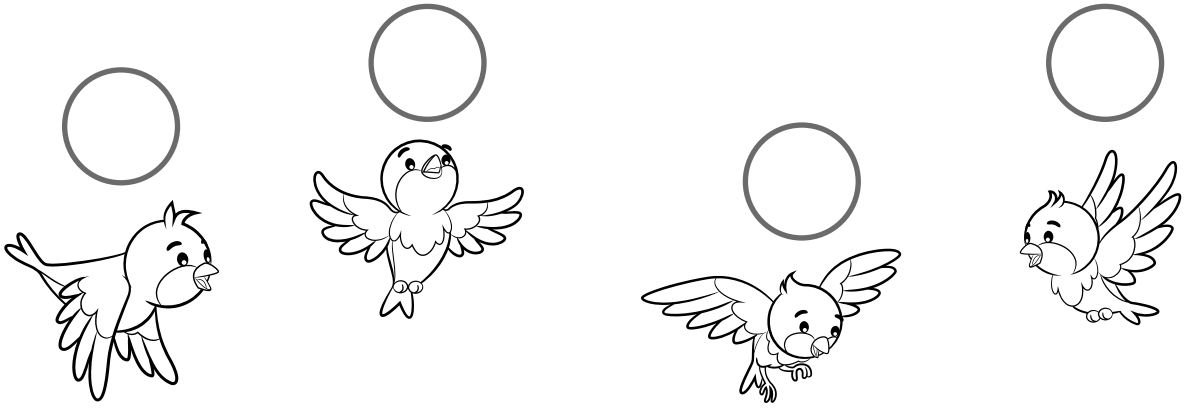

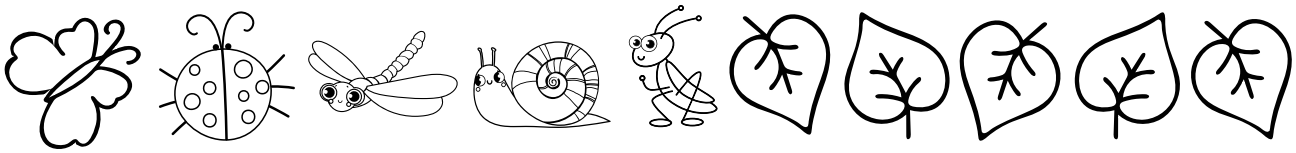

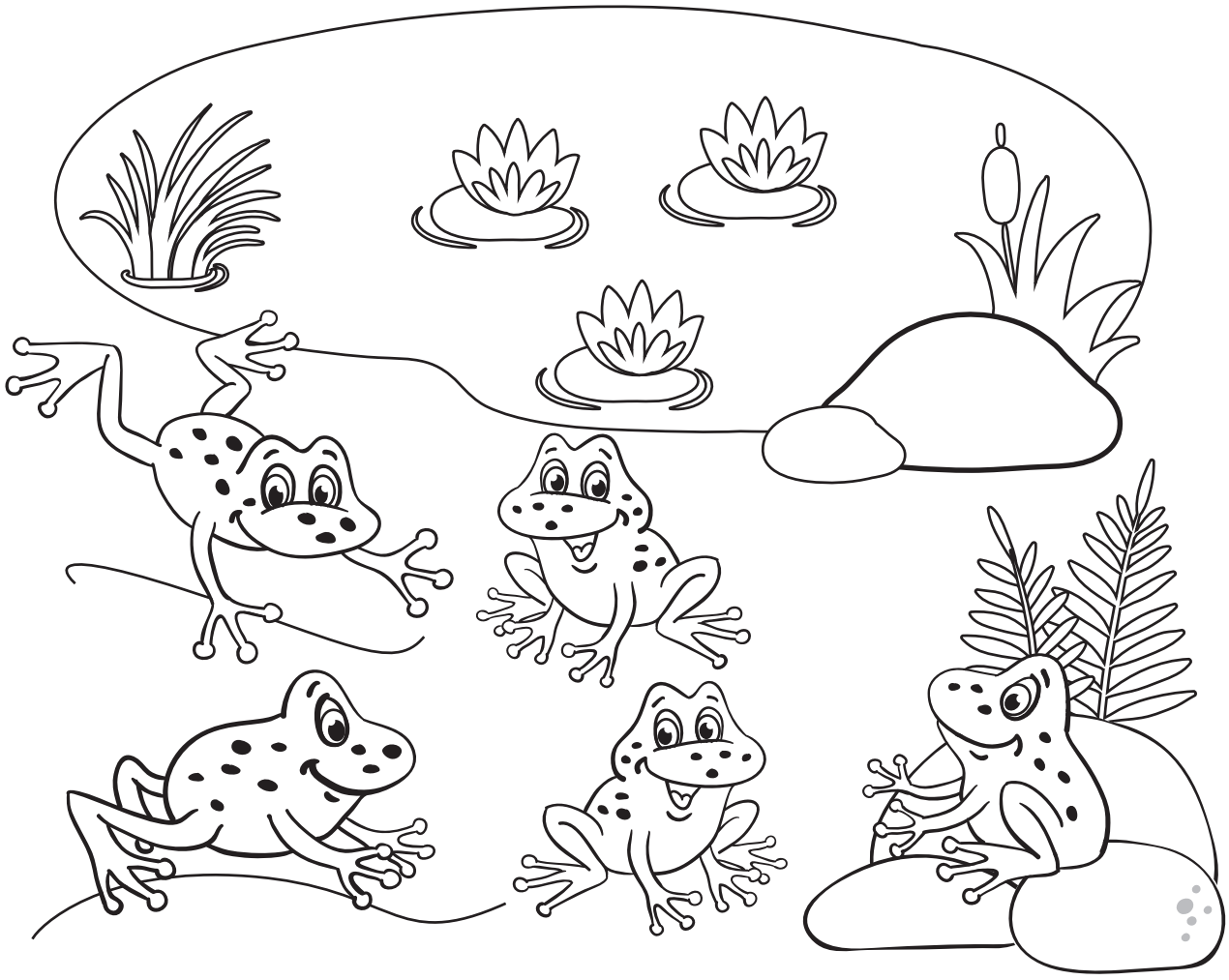

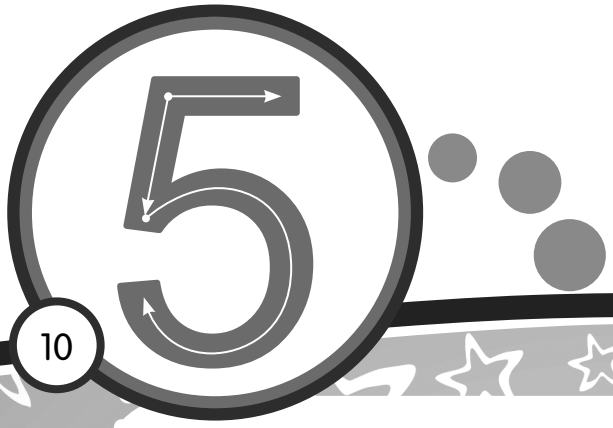

Дорисуй точки на каждой тыкве так, чтобы при их сложении получилось указанное число. Покажи направление полёта каждой птицы — нарисуй стрелки в кружках.

5 зелёных лягушат
Прыгать в воду не спешат,
Ведь они на берегу
Разыгрались в чехарду.

Сосчитай животных. Покажи столько пальчиков, сколько лягушат изображено на рисунке.

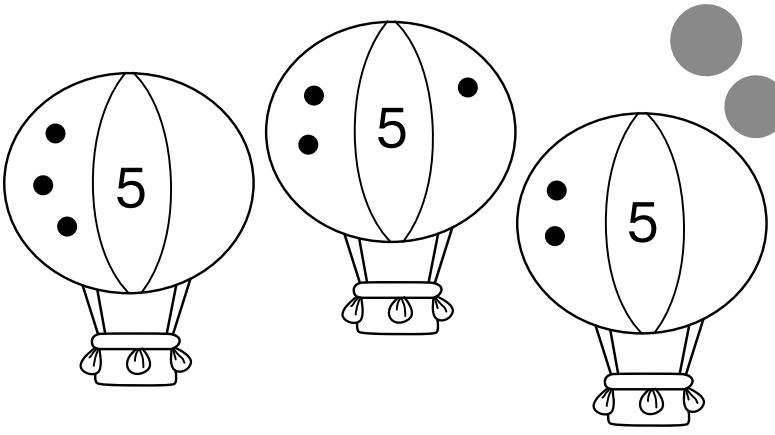

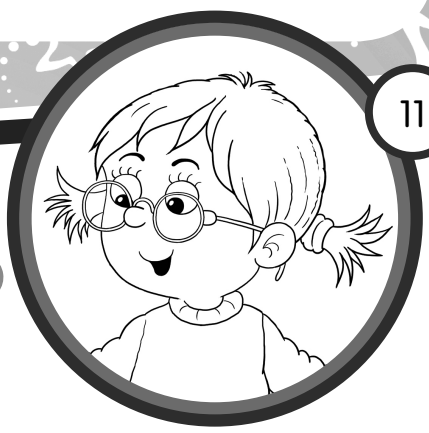

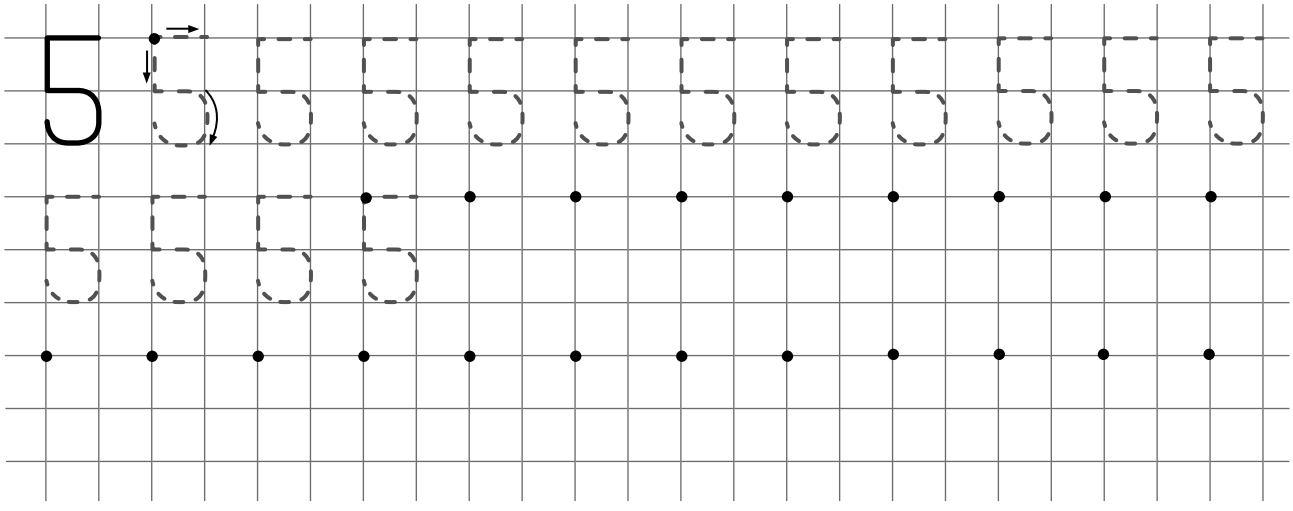

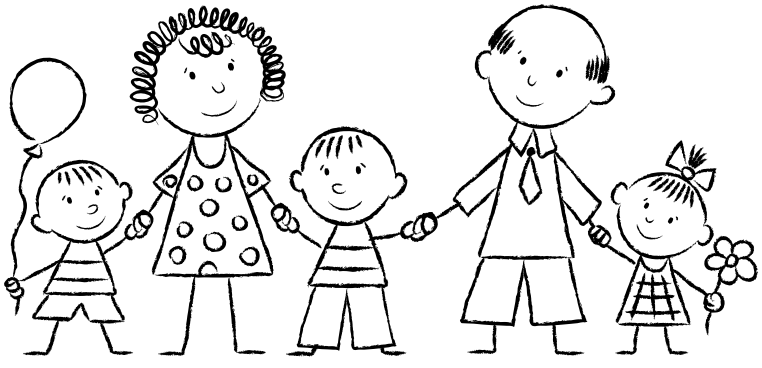

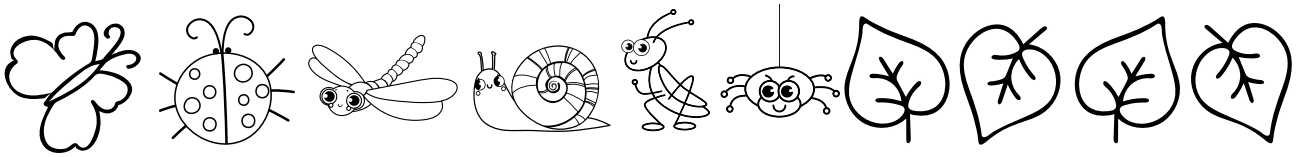

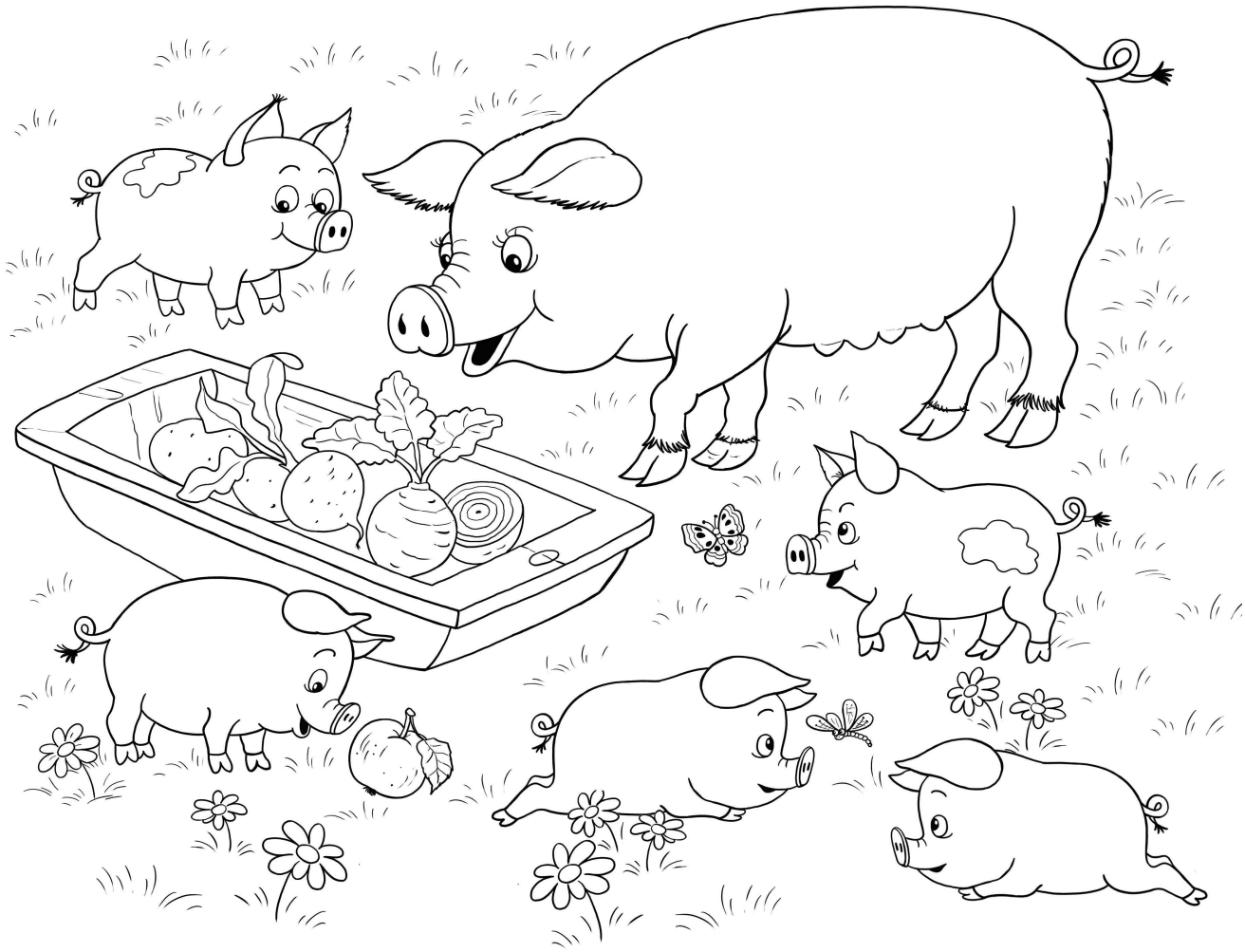

Дорисуй точки на каждом воздушном шаре так, чтобы при их сложении получилось указанное число. Ира нарисовала членов своей семьи. Сосчитай их.

6

6 весёлых непосед
Захотели на обед
Спелых яблок, овощей
И хозяйских вкусных щей.

Сосчитай животных. Покажи столько пальчиков, сколько свинок изображено на рисунке.

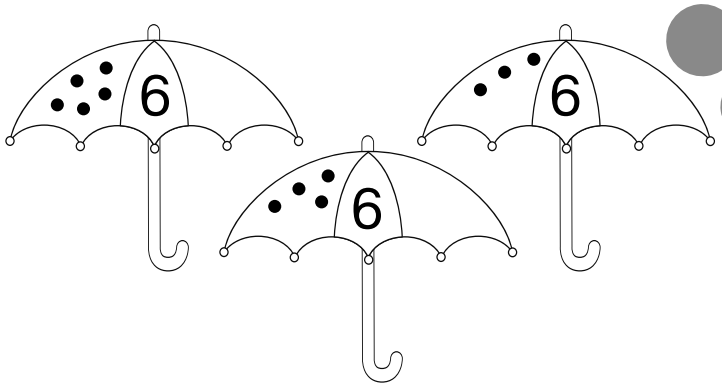

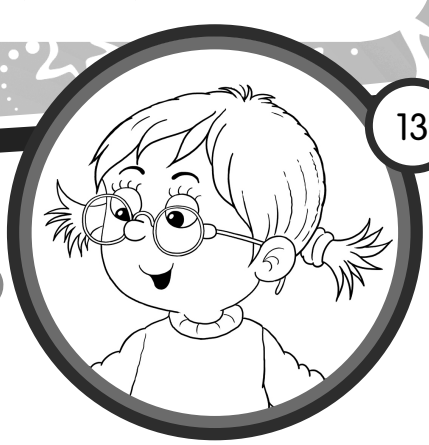

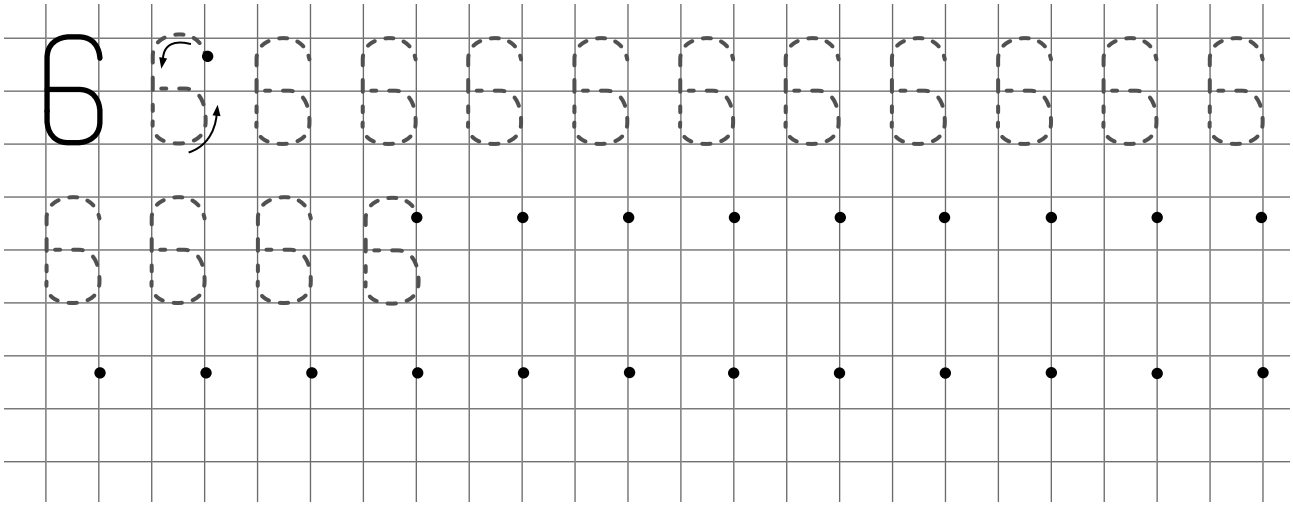

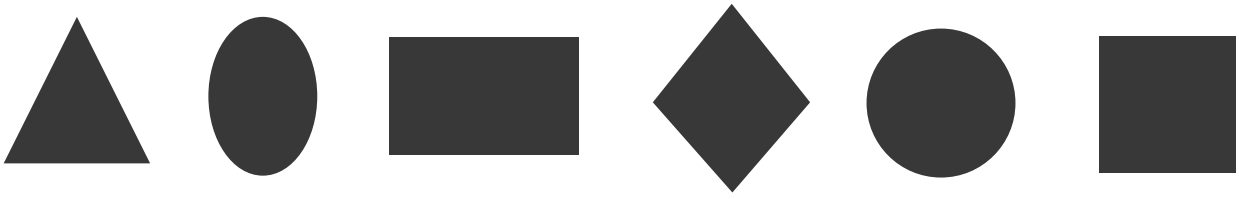

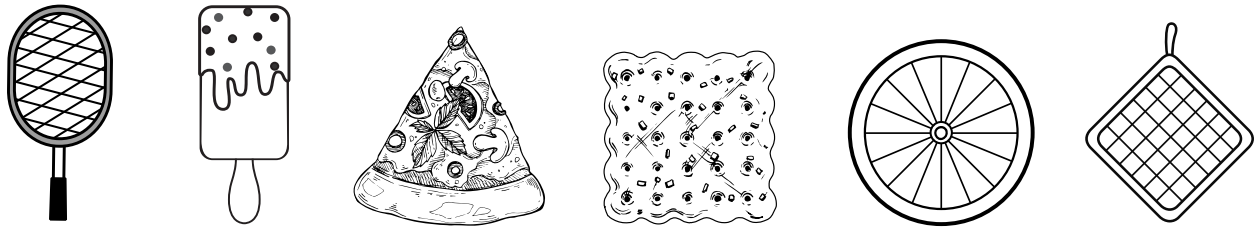

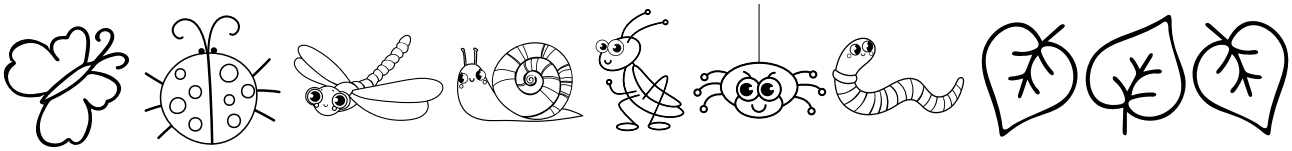

Дорисуй точки на каждом зонтике так, чтобы при их сложении получилось указанное число. Соедини предметы с формами, на которые они похожи. Сколько пар получилось?

Что за зонтики вокруг:
То плывут, то встанут в круг?
Это 7 медуз-подружек
Веселятся у ракушек.

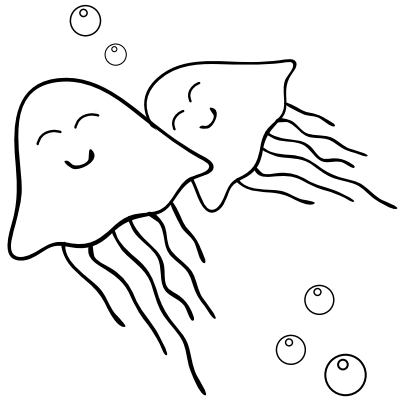

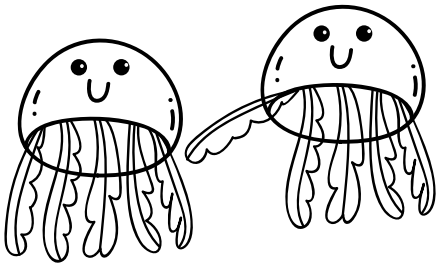

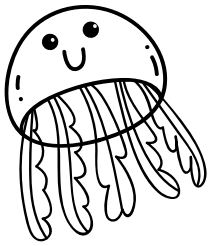

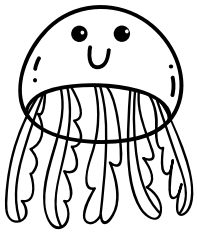

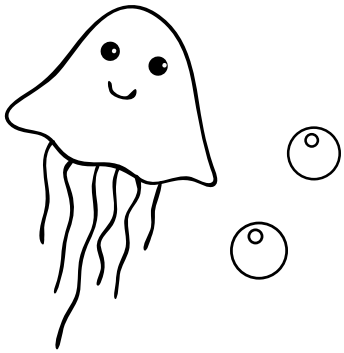

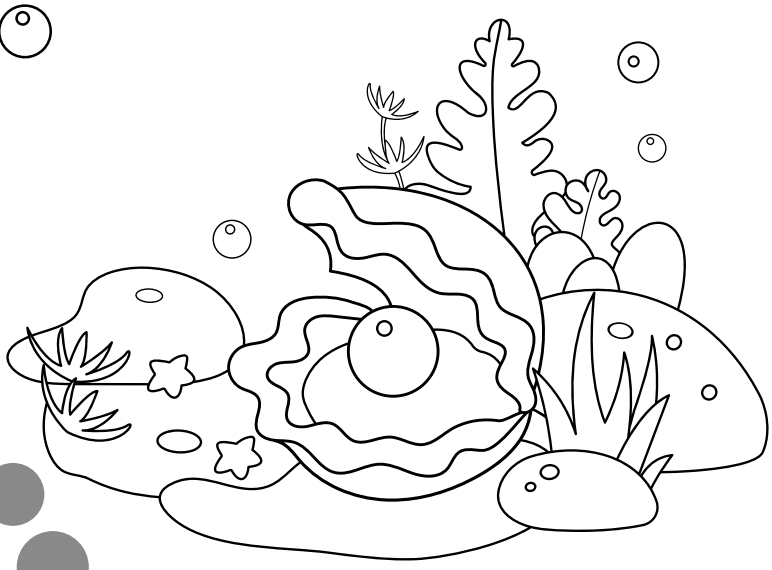

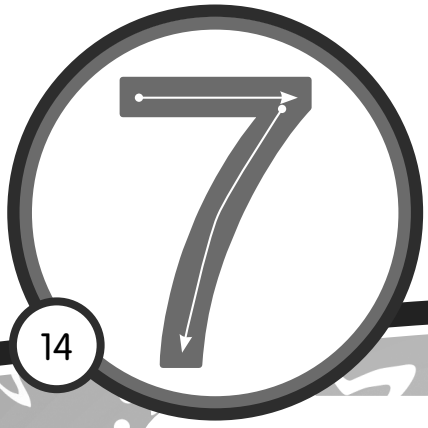

Сосчитай морских обитателей. Покажи столько пальчиков, сколько медуз изображено на рисунке.

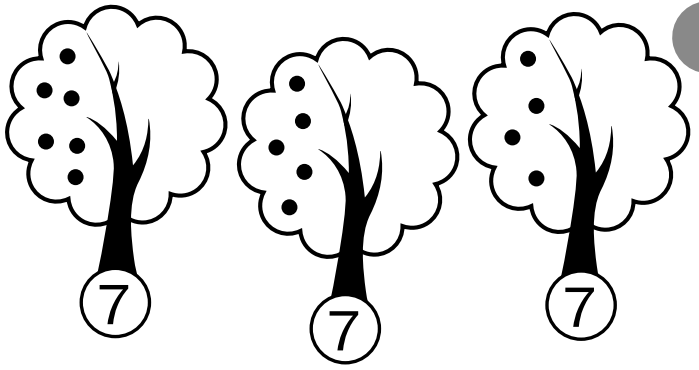

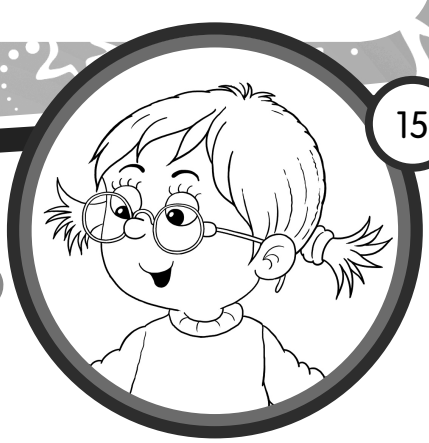

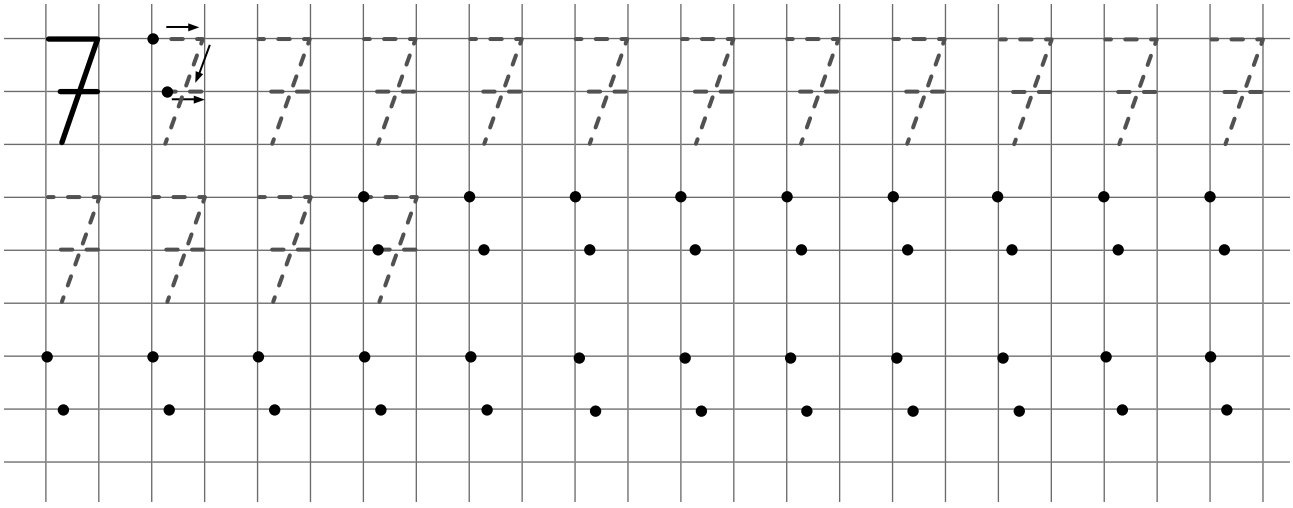

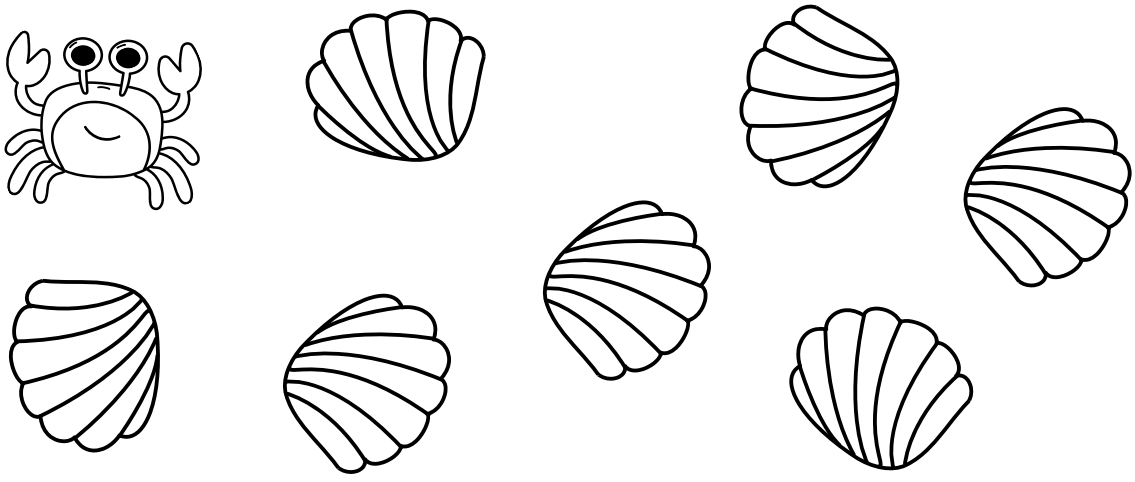

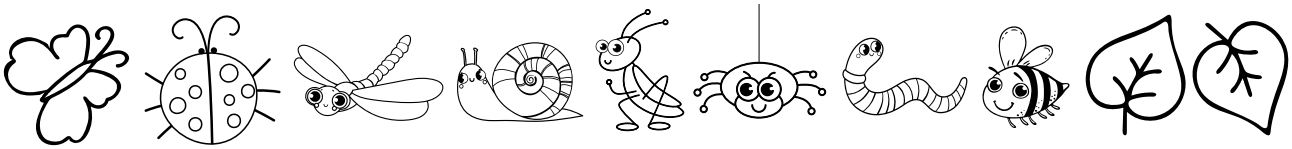

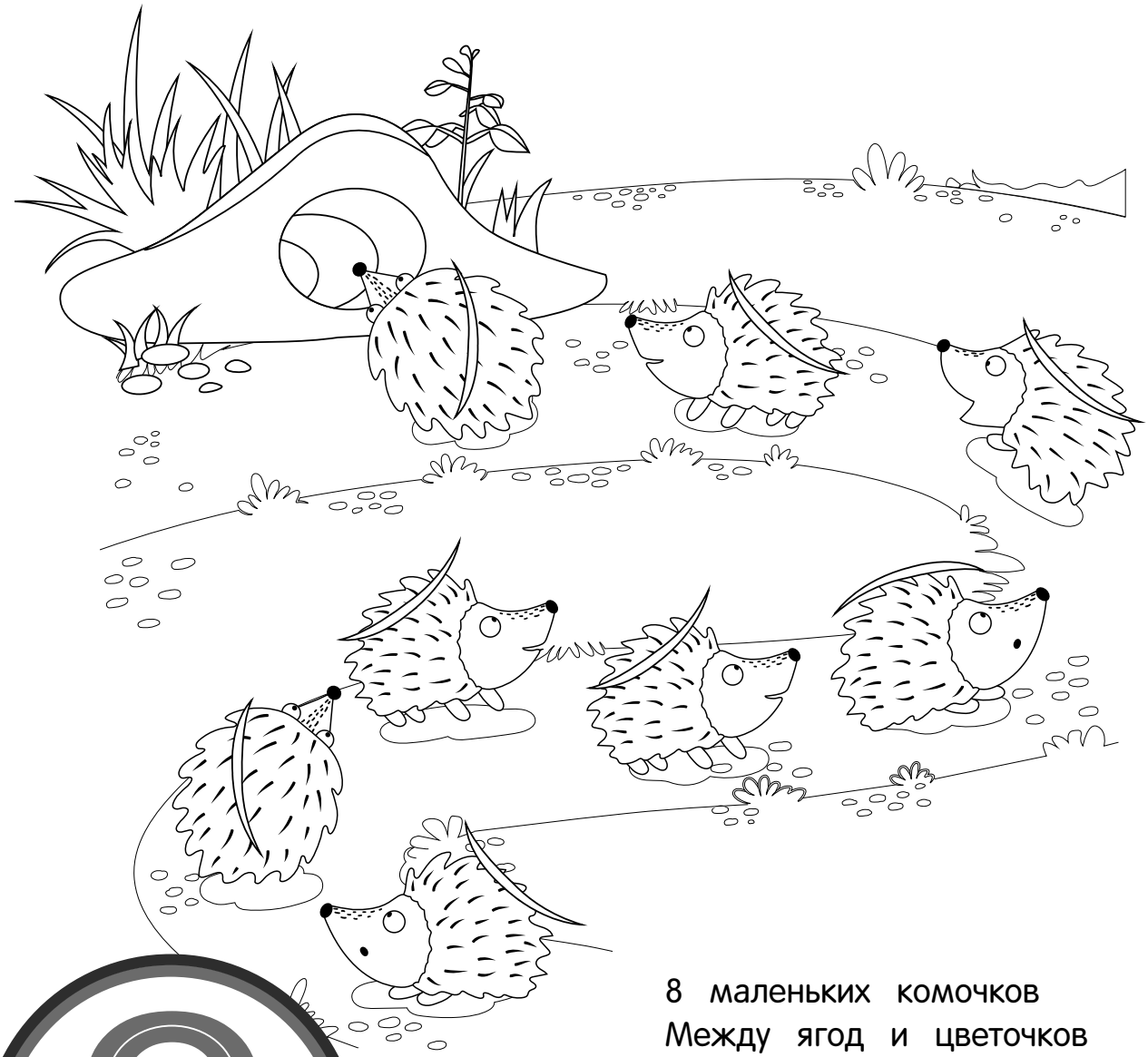

Дорисуй точки на каждом дереве так, чтобы при их сложении получилось указанное число. Сколько ракушек нашёл краб на пляже?

8 маленьких комочков
Между ягод и цветочков
Друг за другом по тропинке
На спине несут травинки.

8

Сосчитай животных. Покажи столько пальчиков, сколько ежей изображено на рисунке.

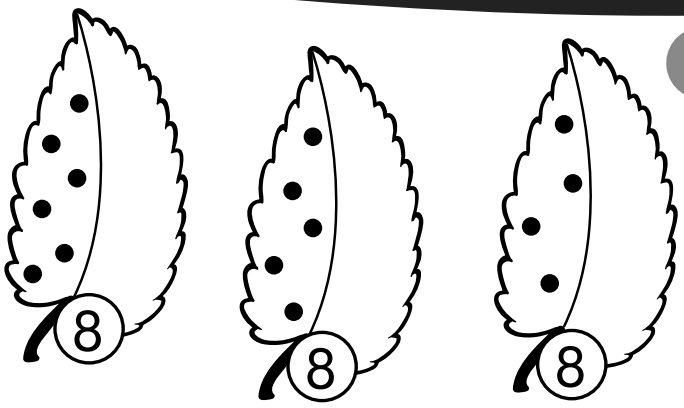

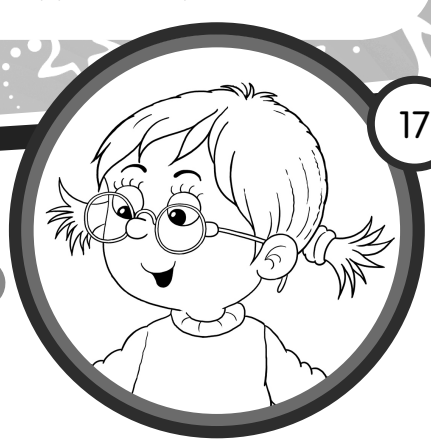

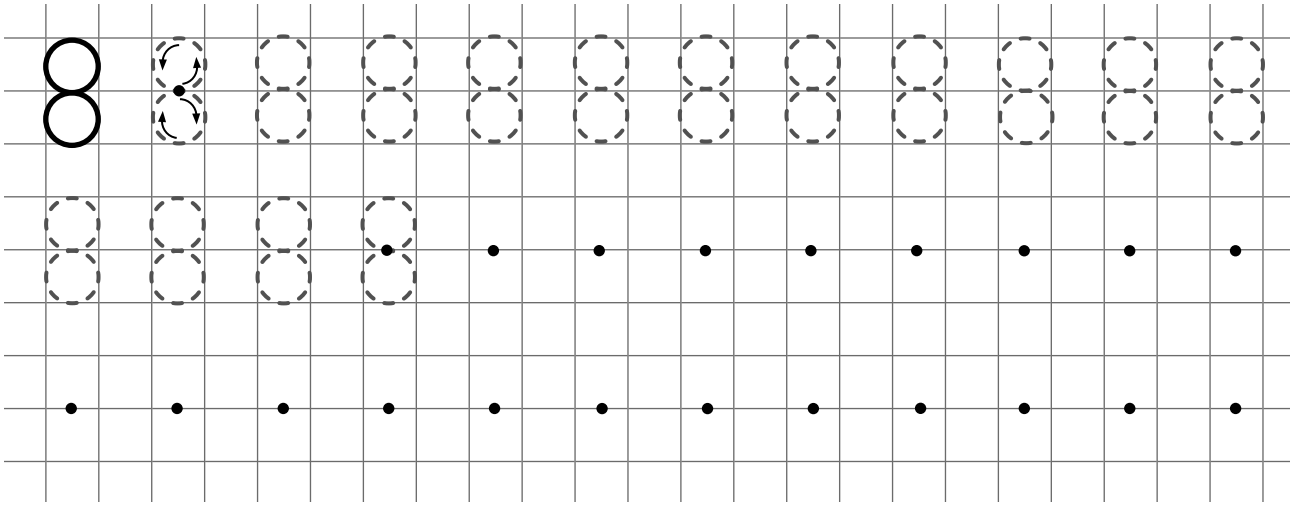

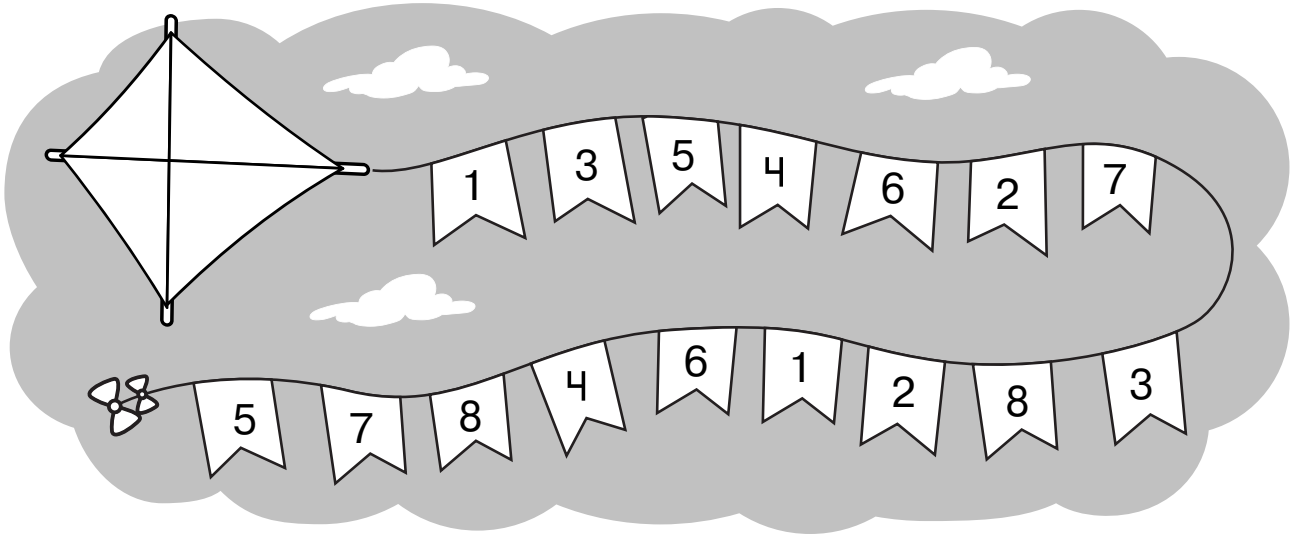

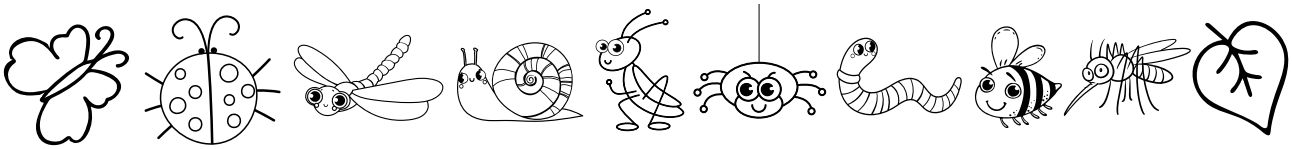

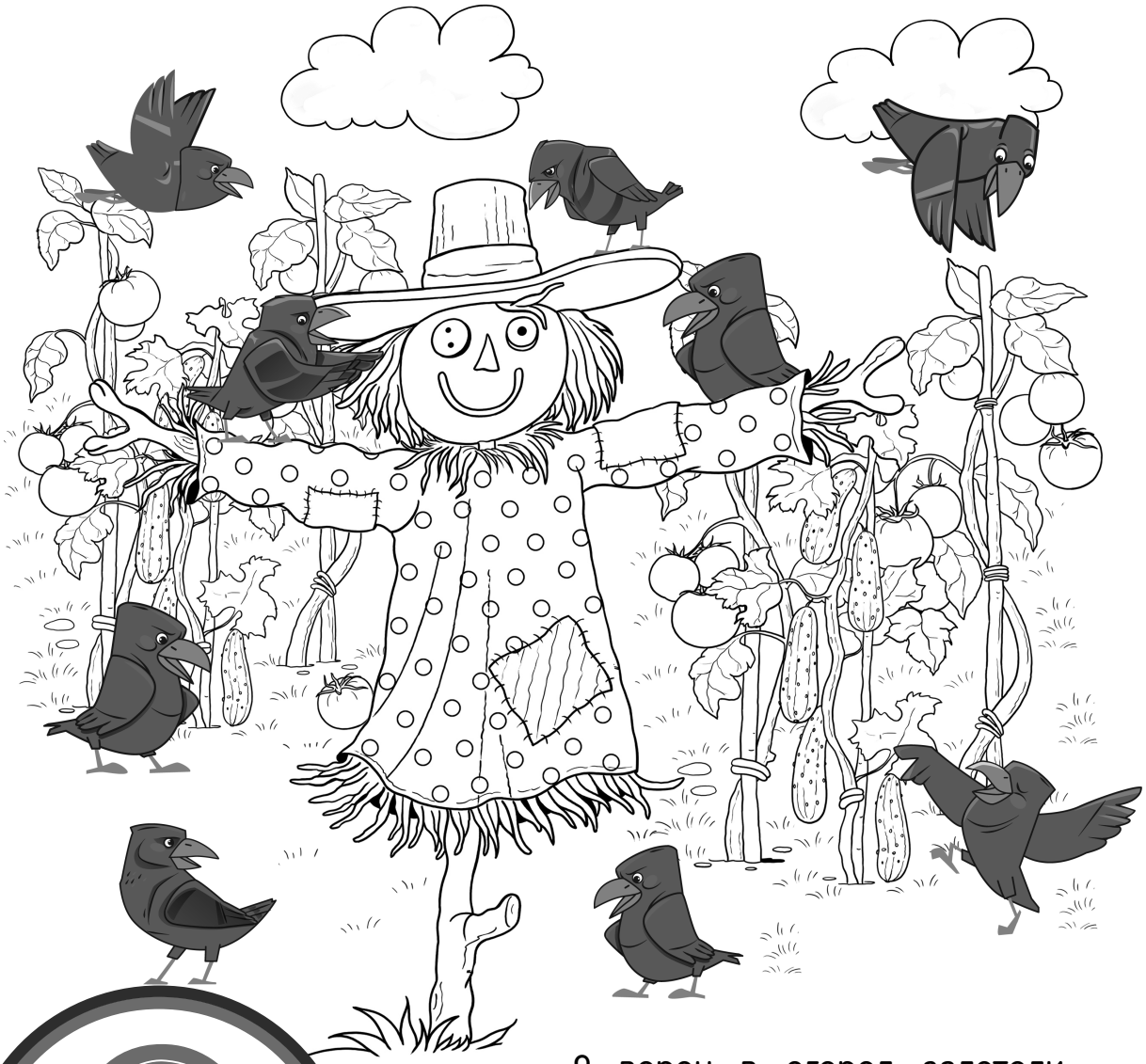

Дорисуй точки на каждом листике так, чтобы при их сложении получилось указанное число. Раскрась каждую пару флажков с одинаковыми цифрами карандашом одного цвета.

9

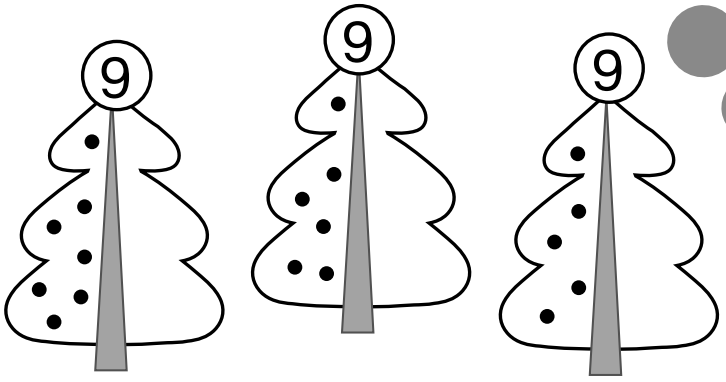

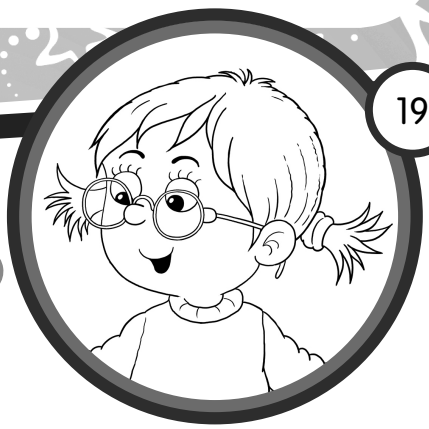

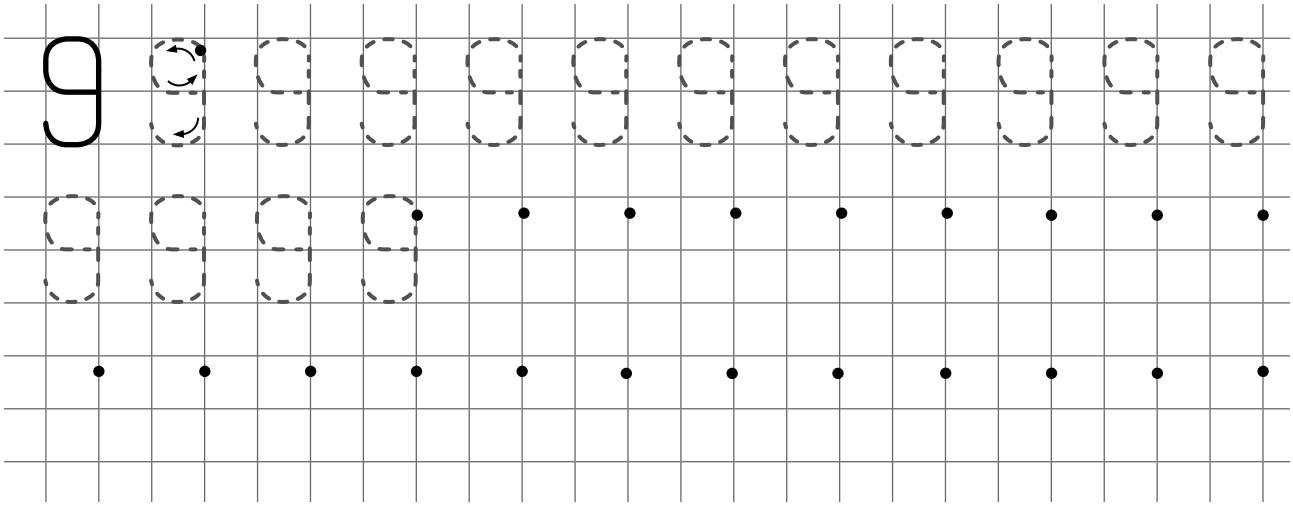

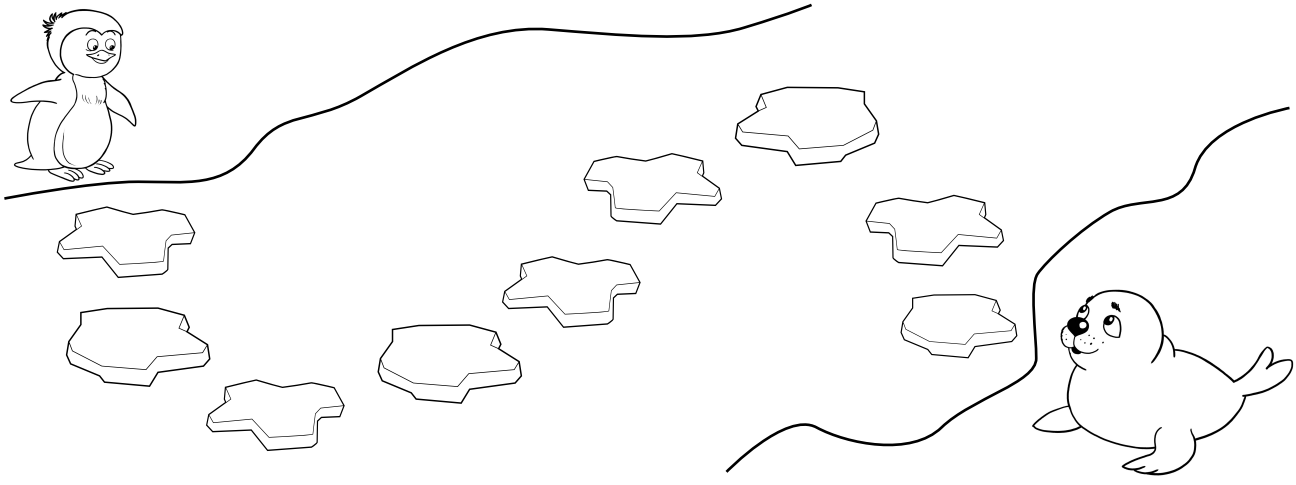

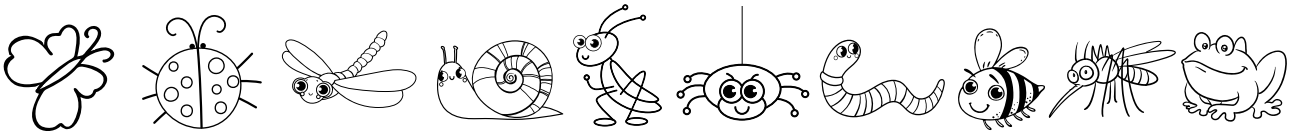

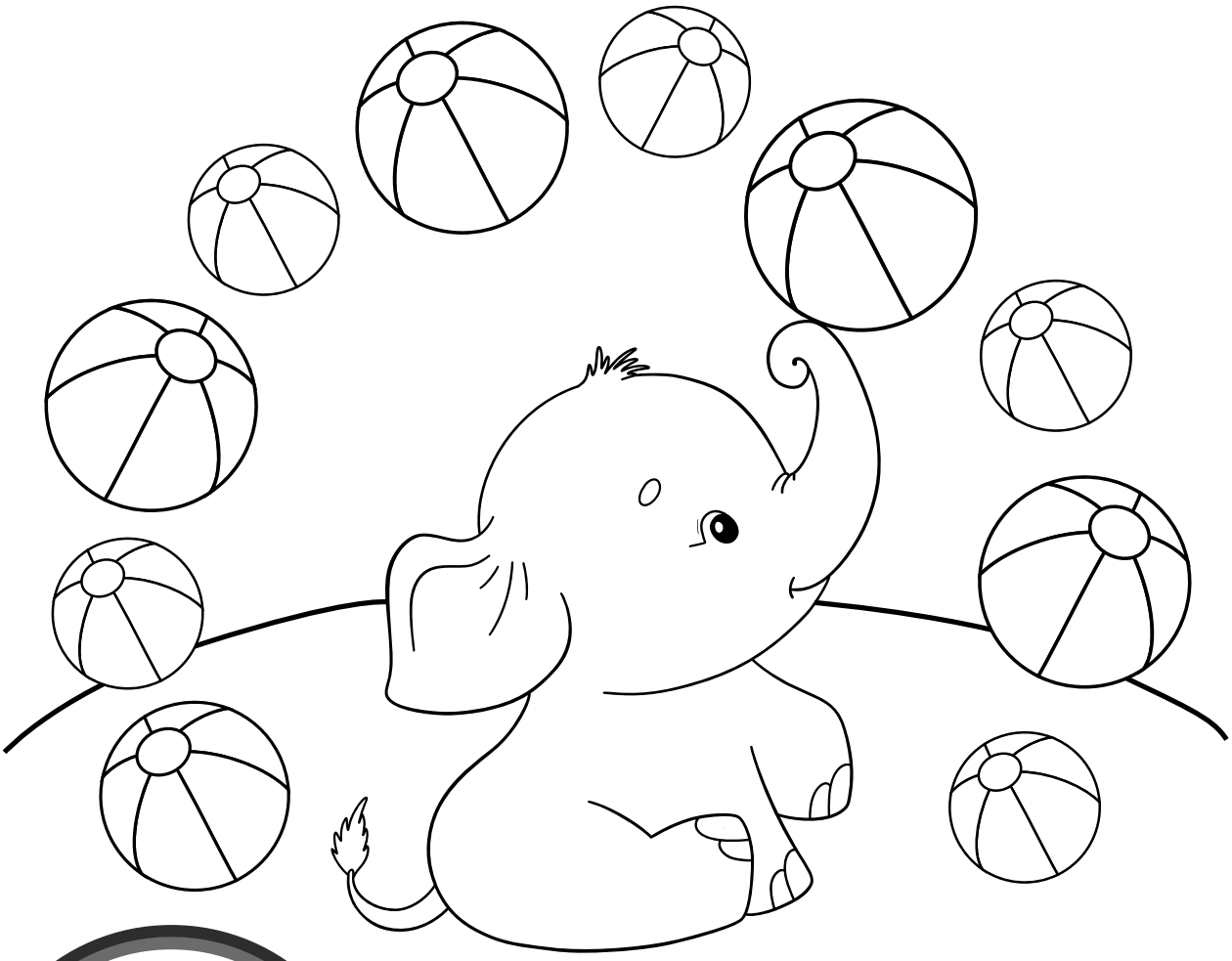

9 ворон в огород залетели:
Там огурцы, помидоры созрели!
Пугало их испугать не смогло —
Очень по-доброму смотрит оно.

Сосчитай птиц. Покажи столько пальчиков, сколько ворон изображено на рисунке.

Дорисуй точки на каждой ёлочке так, чтобы при их сложении получилось указанное число. Пингвинёнок прыгает по льдинкам, чтобы встретиться с другом. Сосчитай льдинки.

10

Выступает в цирке слон.
У него аттракцион:
10 мячиков легко
Он бросает высоко.

Сосчитай предметы, которыми жонглирует слонёнок. Покажи столько пальчиков, сколько мячей изображено на рисунке.