Числа от 1 до 3

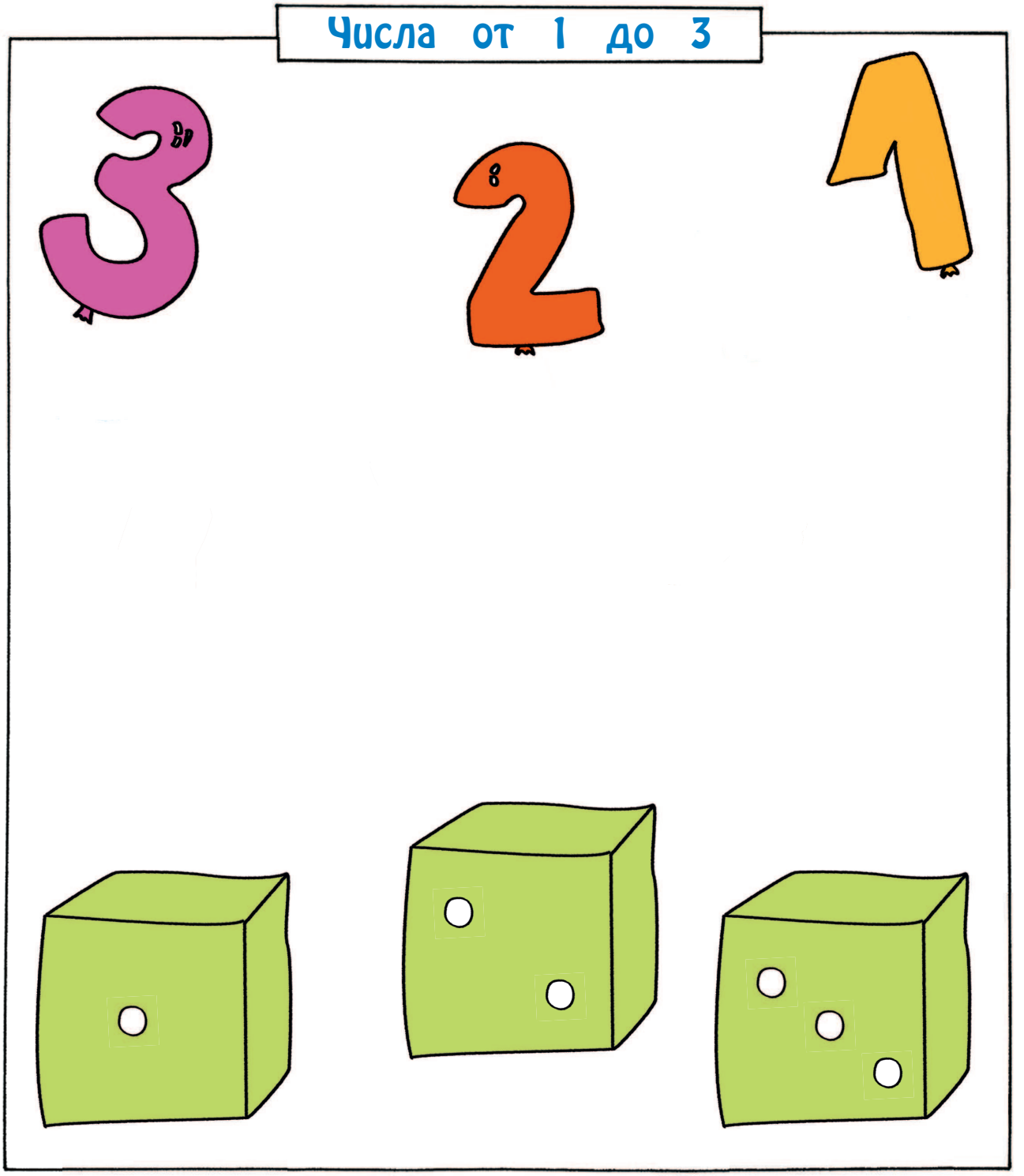

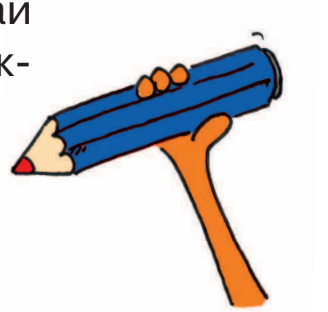

Рассмотри шарики в форме цифр. Сосчитай количество точек на кубиках и соедини каждый из них с подходящим шариком.

Счёт до 2

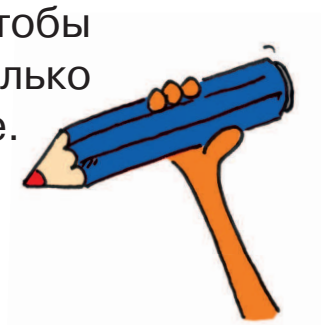

Обведи в кружок каждую пару носков, чтобы Фимка не потеряла их при стирке. Сколько пар получилось? Запиши ответ в квадрате.

Прогулка по джунглям

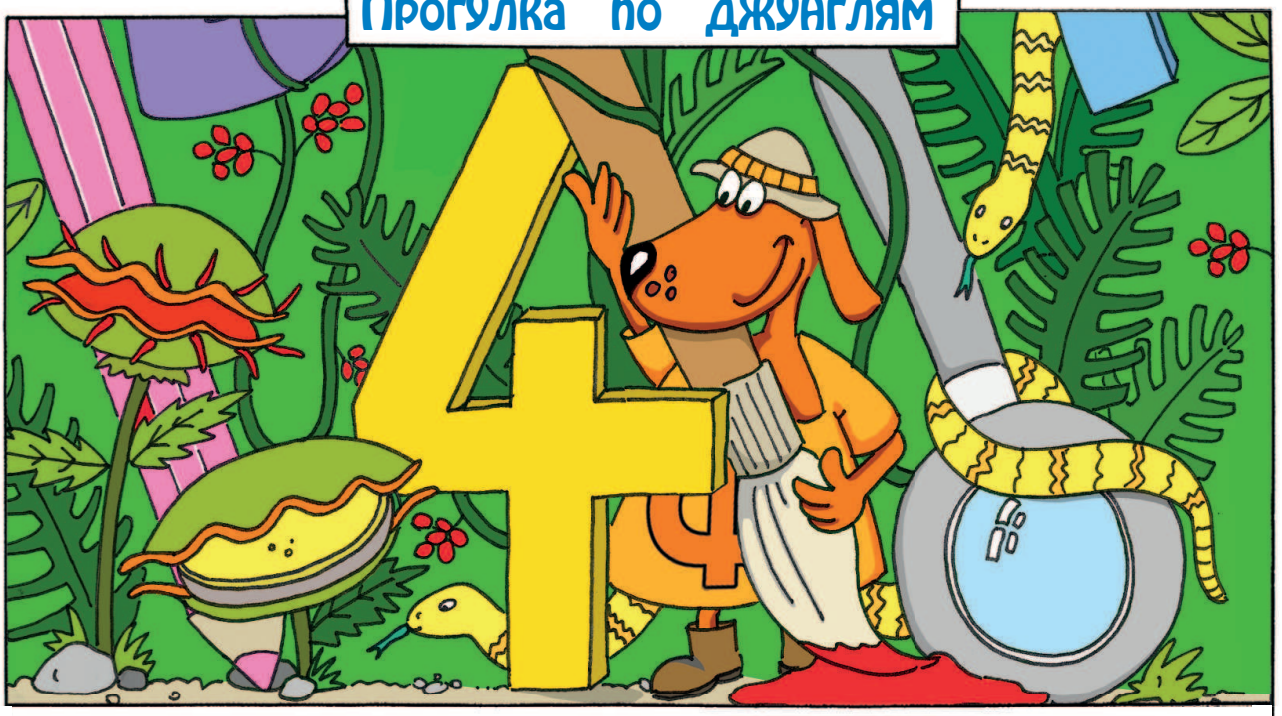

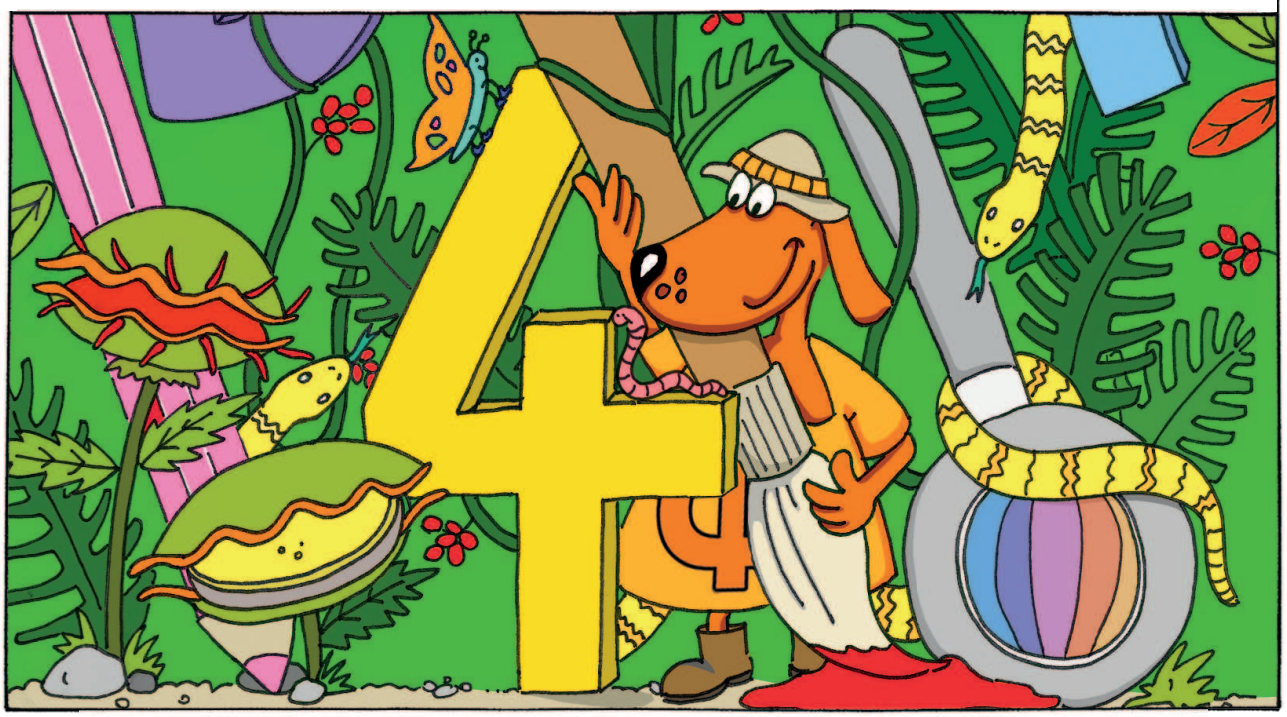

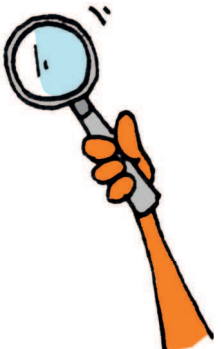

Рассмотри рисунки. Как ты думаешь, где путешествует Фимка? Найди и обведи в кружок 5 отличий на нижней картинке.

Любимые сладости

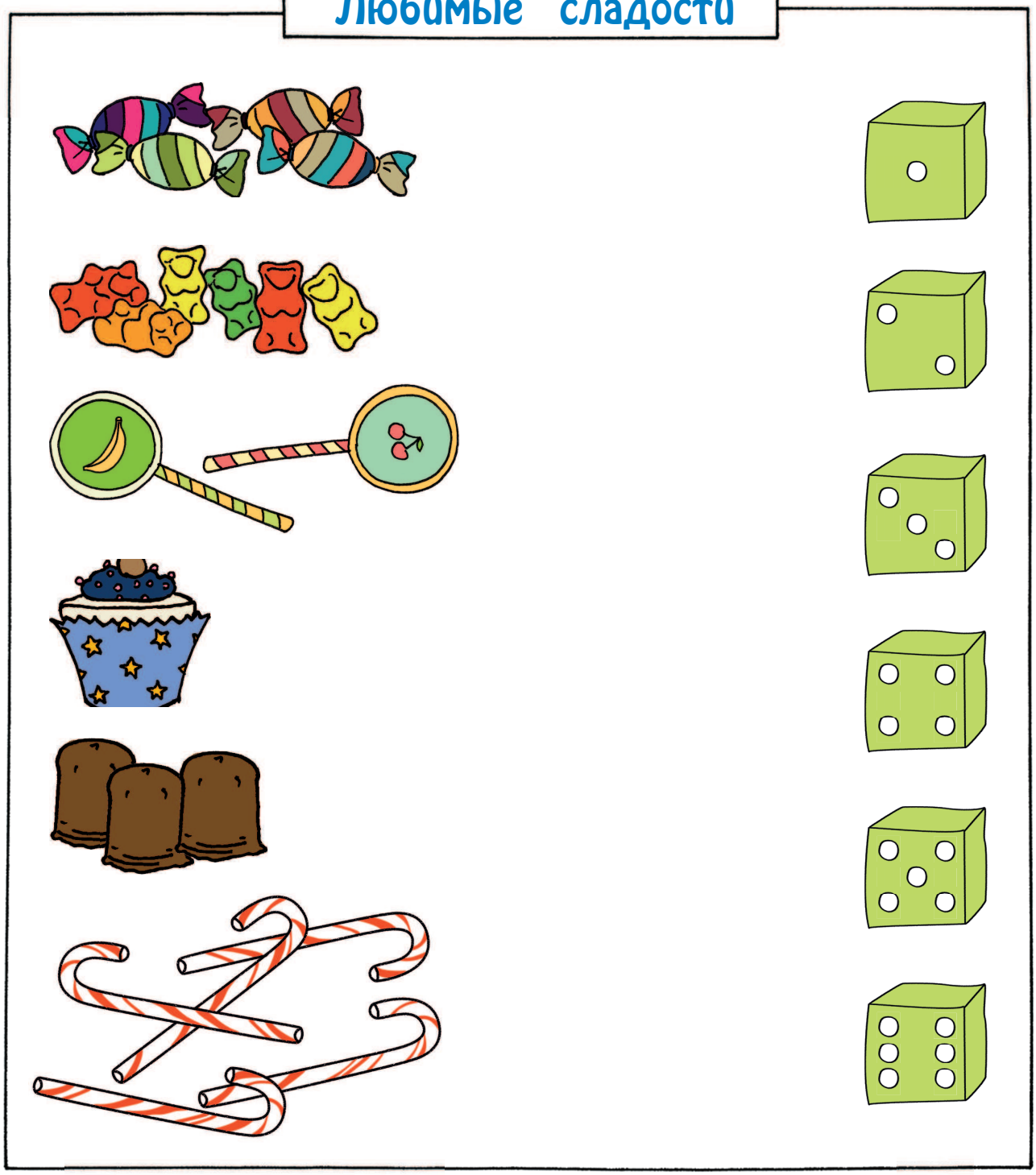

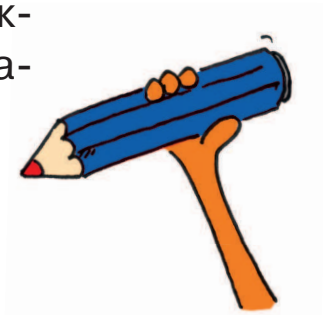

Сосчитай сладости в группах и соедини каждую из них с кубиками, на которых изображено столько же точек.

Что это?

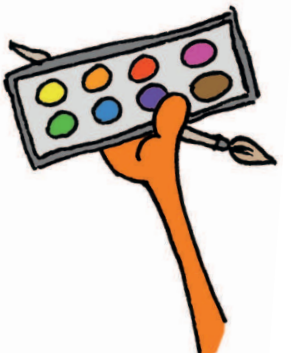

Раскрась цветными карандашами картинку по числовому коду и узнаешь, что на ней нарисовано. 1 = 🔵, 2 = 🔴, 3 = 🟢, Ч = 🟡.

Числовые ряды

2 3 4 5 6

1	2		4	5
4		6	7	8
7		5	4	3
5		3		1

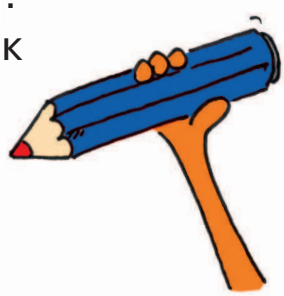

Какие цифры пропущены в каждом ряду? Найди их вверху страницы, обведи в кружок и запиши в подходящих местах.