Дорогие родители, воспитатели и учителя!

Пособие «Математика: я учусь считать, складывать и вычитать» направлено на развитие у ребёнка начальных математических навыков, необходимых для поступления в первый класс.

Пособие состоит из четырёх разделов:

1) Числа от 0 до 10

В ходе работы с этим разделом ребёнок учится писать цифры от 0 до 9 и осваивает навыки счёта.

2) Учимся складывать и вычитать

В этом разделе содержится информация о составе числа. Ребёнок учится решать простейшие примеры и задачи.

3) Сравнение чисел

Задания в разделе направлены на работу со знаками сравнения: > «больше» и < «меньше» — а также сравнение чисел от 0 до 10 и решение простейших задач вида «больше на» и «меньше на».

4) Геометрические фигуры

В последнем разделе ребёнок познакомится с простейшими геометрическими фигурами и их свойствами, научится распознавать геометрические фигуры в окружающих его предметах.

Кроме того, в пособии вы найдёте задания на развитие внимания, памяти и логики, а также страницы с упражнениями на закрепление пройденного. В конце книги помещена контрольная работа, которая поможет определить, насколько хорошо юный ученик освоил пройденные темы.

Желаем успехов!

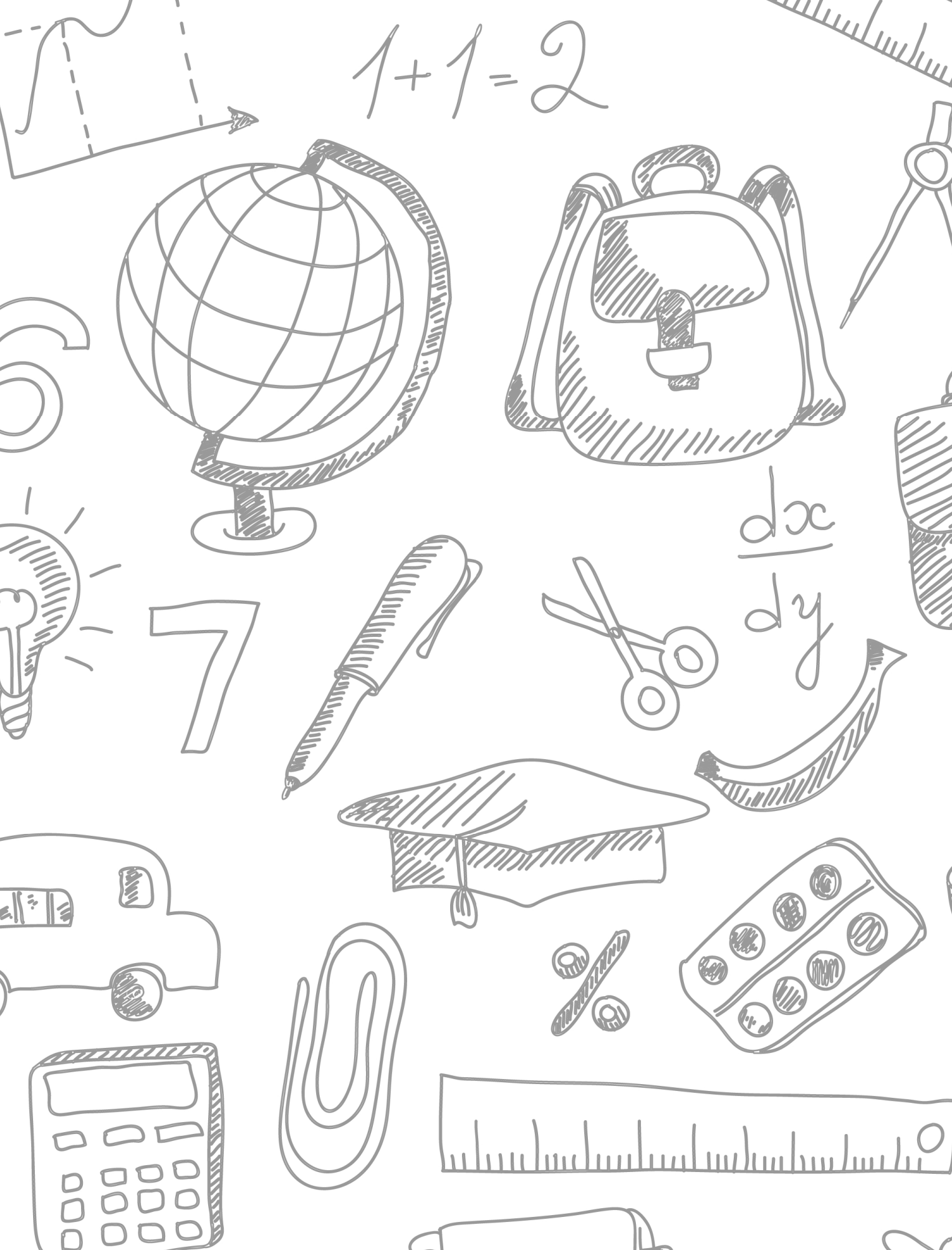
1+1=2
dx
dy

Числа от 0 до 10

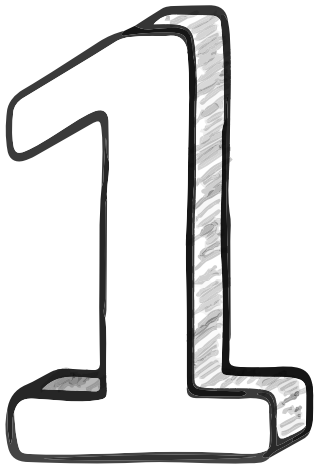

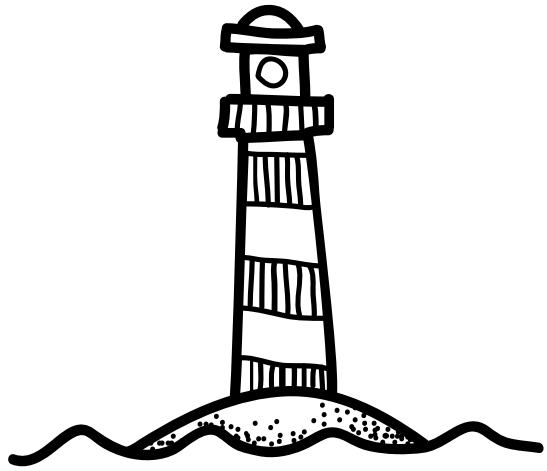

• Научись писать цифру 1. Следуй указаниям стрелочек.

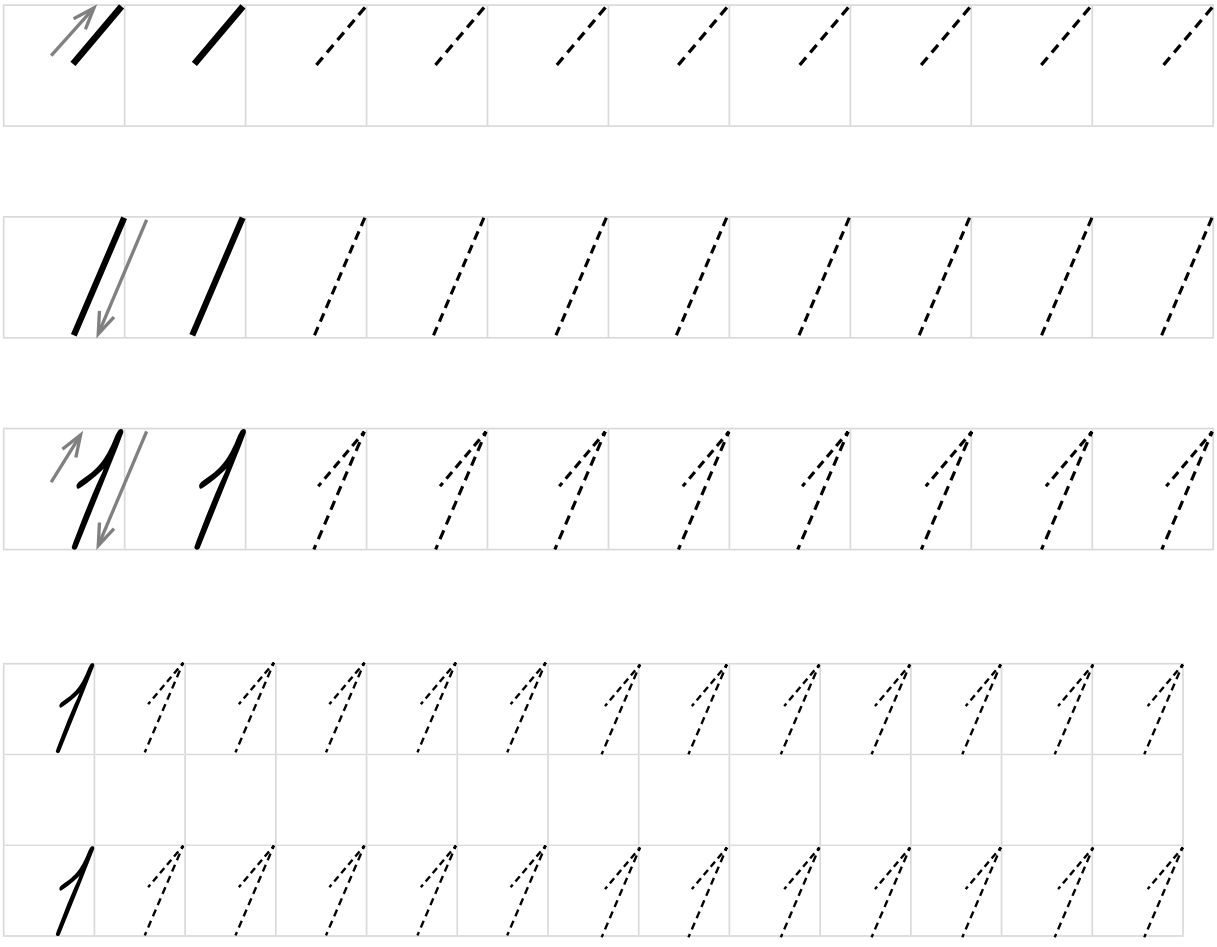

- Каких предметов на странице по одному? Соедини картинки с цифрой и раскрась.

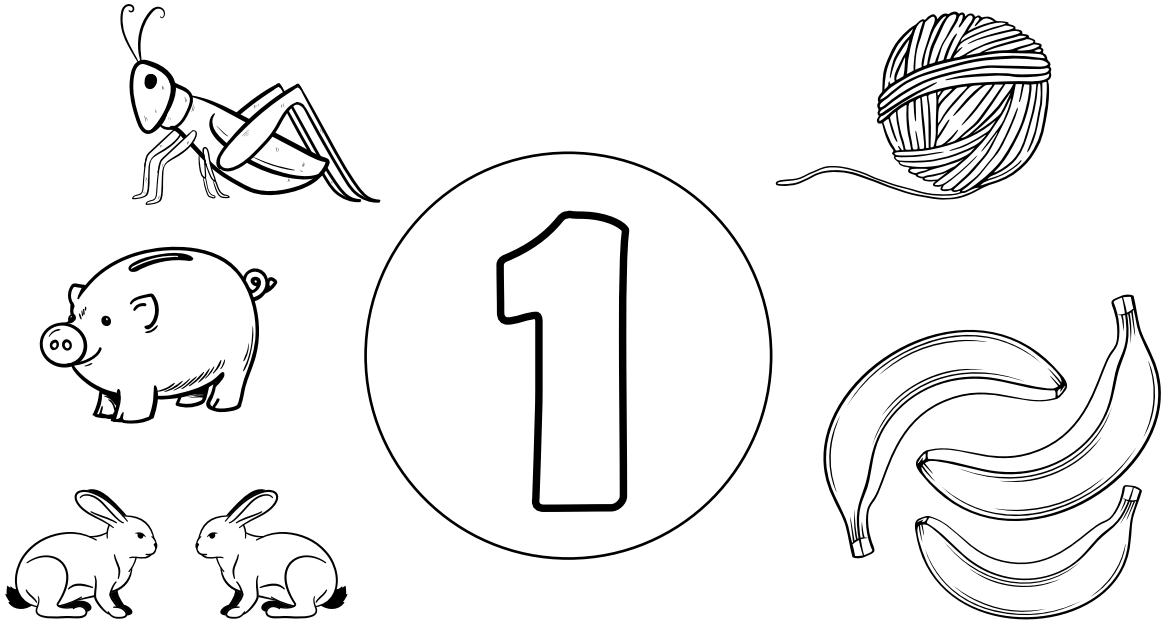

- Раздай животным по одному яблоку. Проведи линию от яблока до животного. Всем ли хватило яблок? Сколько осталось яблок на тарелке?

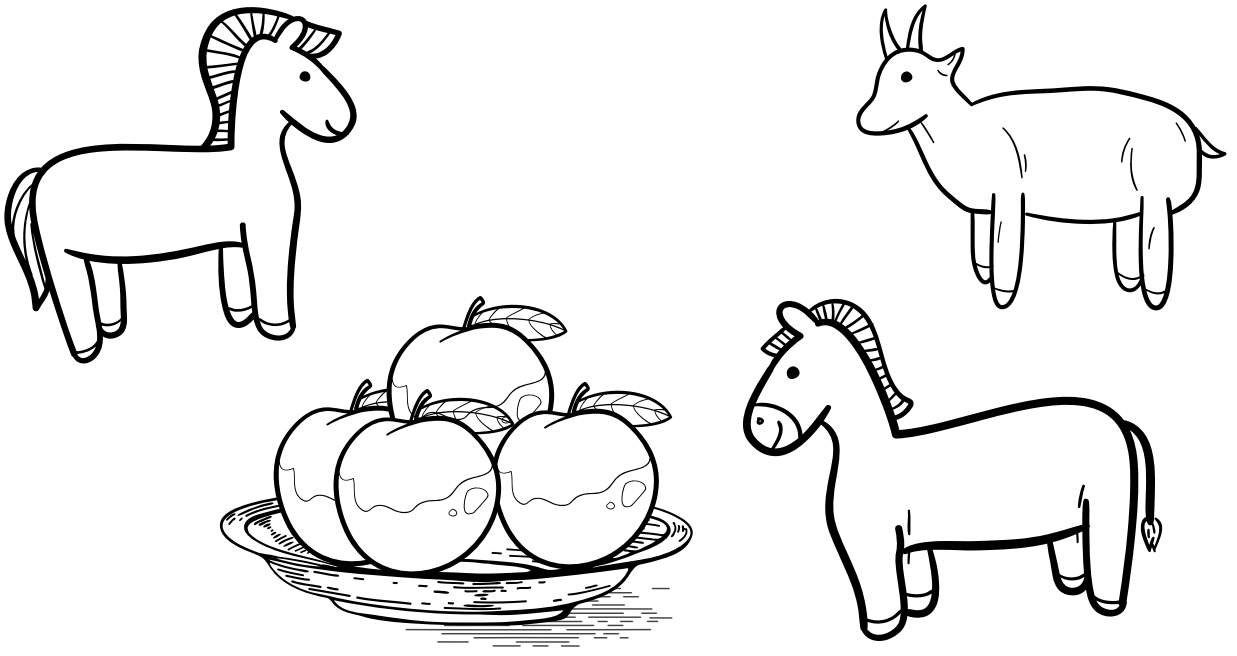

- Вспомни и повтори, как пишется цифра 1. Тебе помогут пунктирные линии и опорные точки.

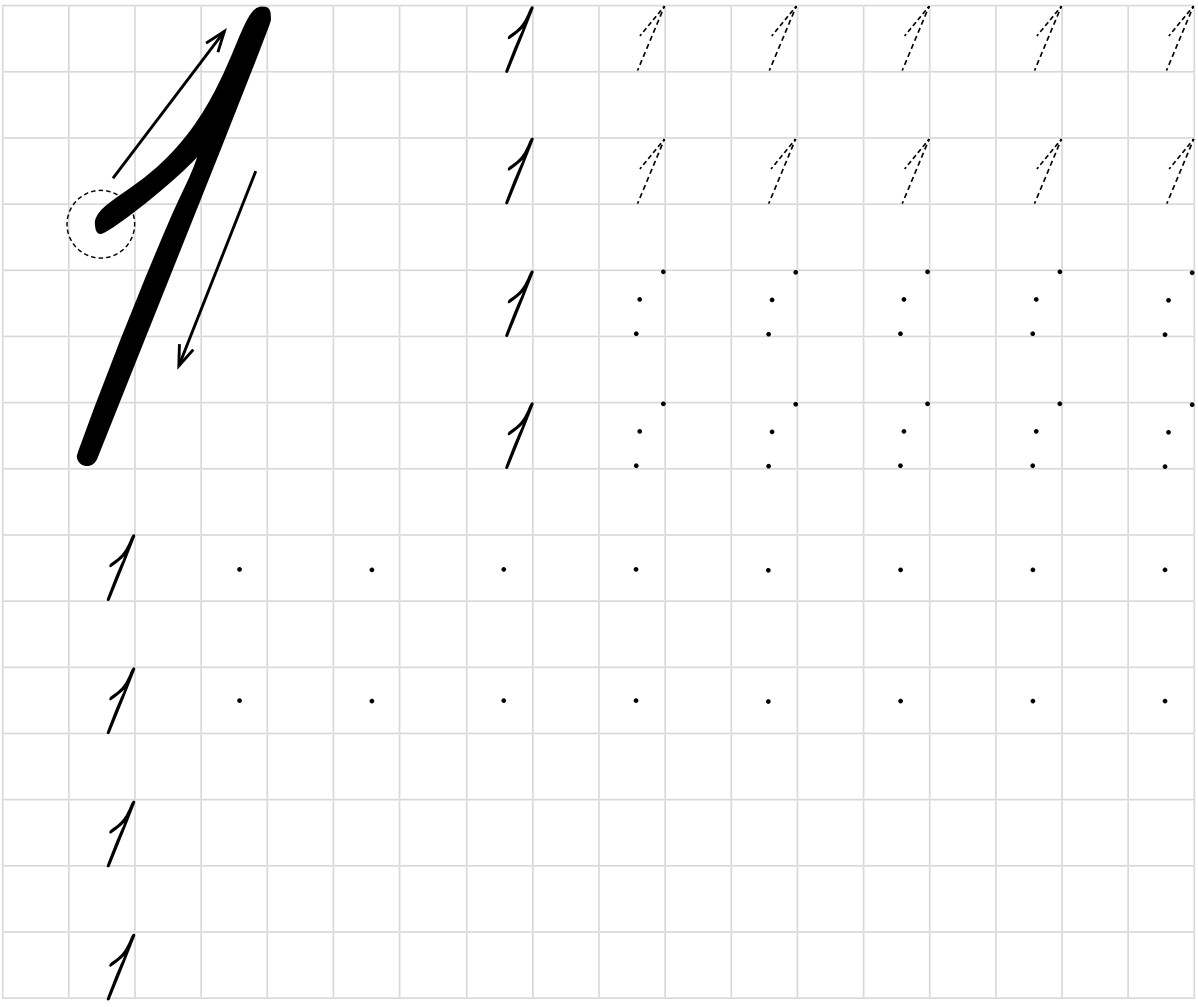

- Нарисуй рядом с цифрой 1 один дом.

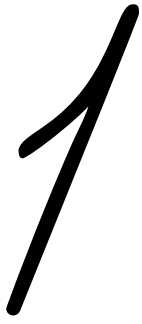

- Мартышка училась писать цифру 1. Посмотри, что у неё получилось и закрась зелёным те квадраты, где цифра 1 написана правильно. Раскрась мартышку.

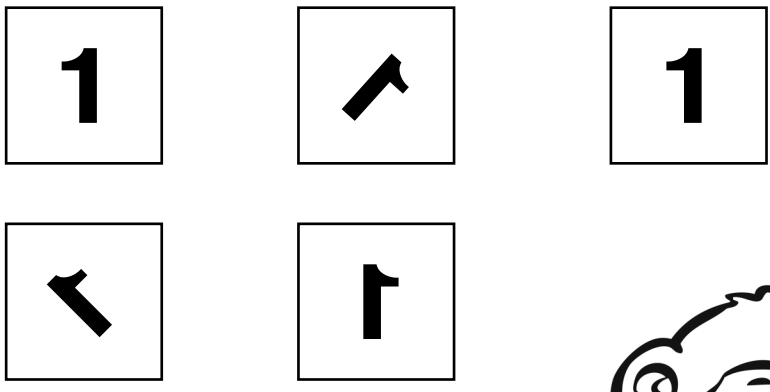

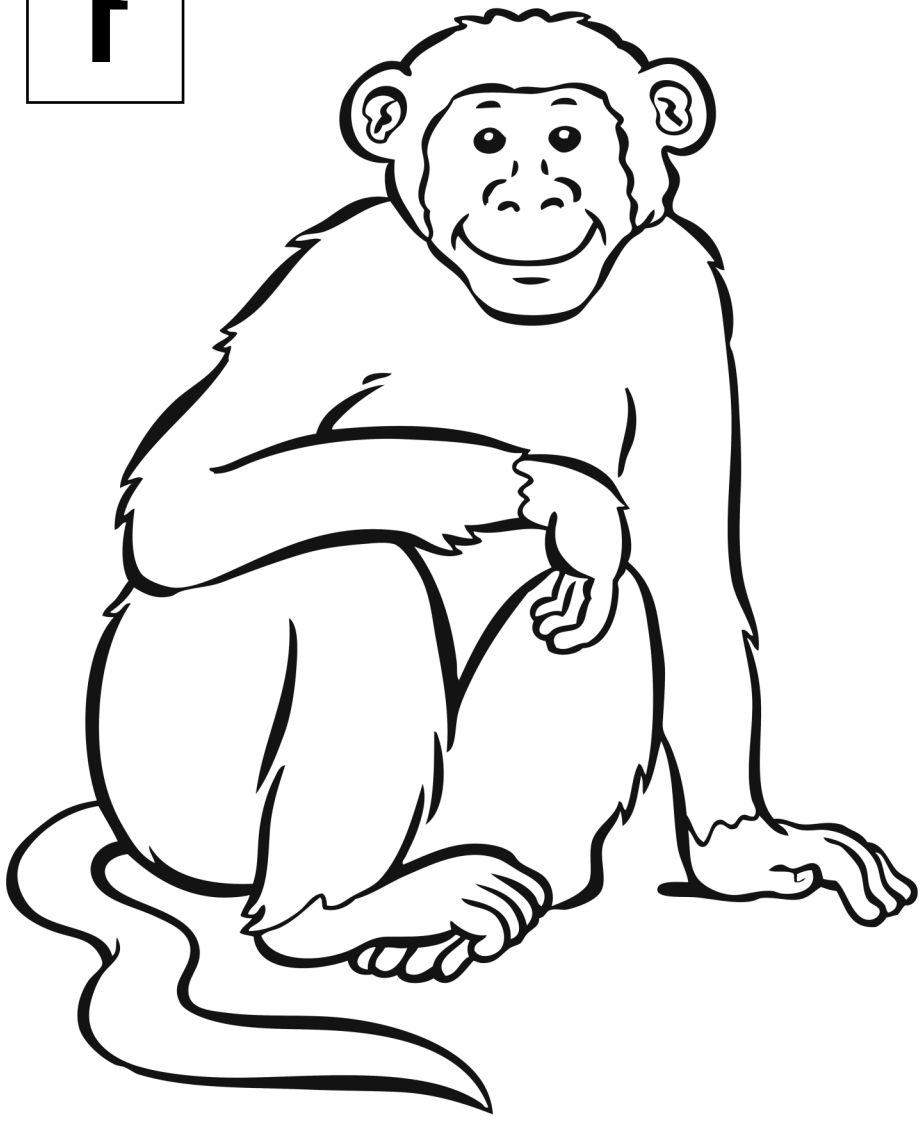

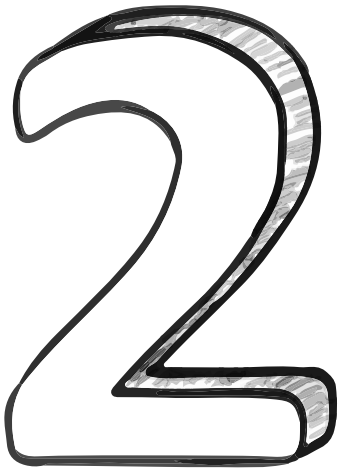

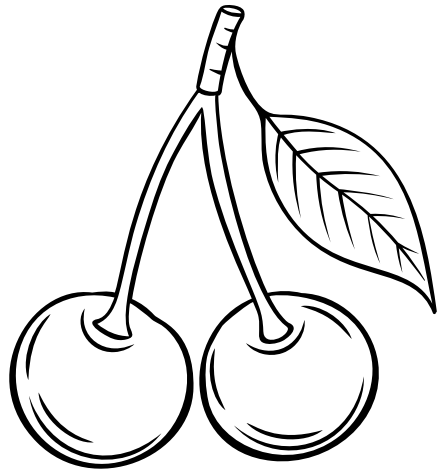

- Научись писать цифру 2. Следуй указаниям стрелочек.

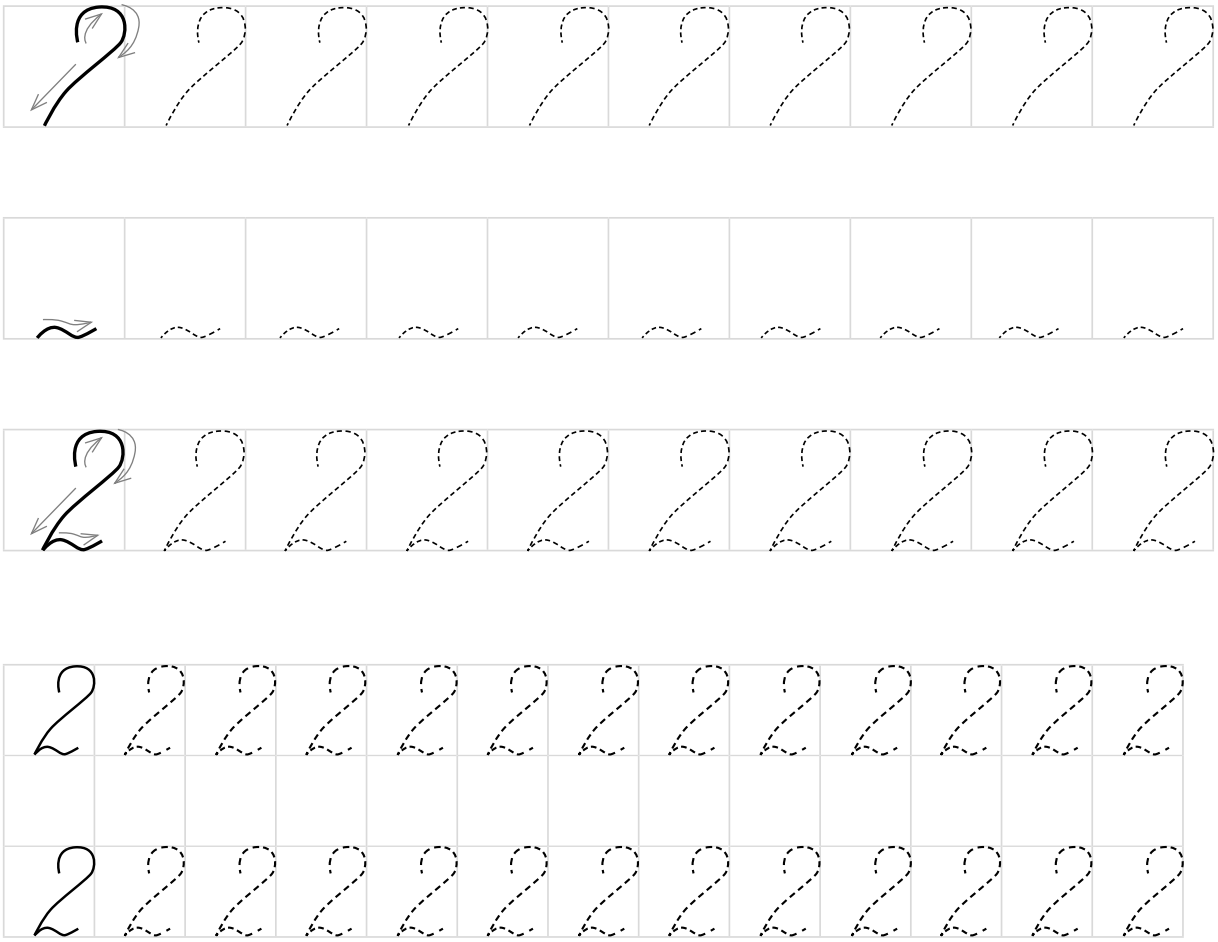

- Каких предметов на странице по два? Соедини картинки с цифрой и раскрась.

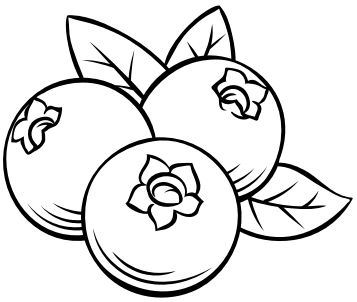

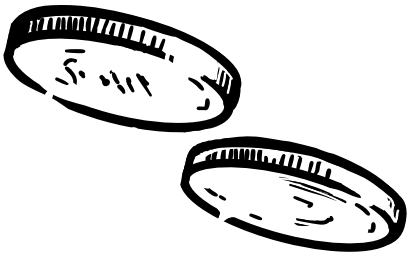

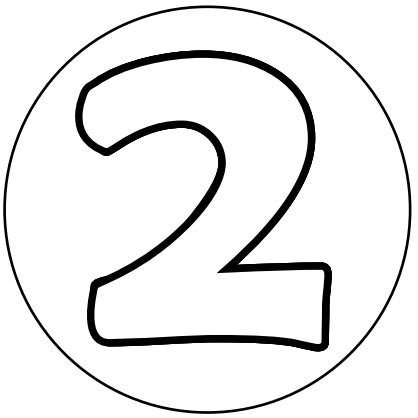

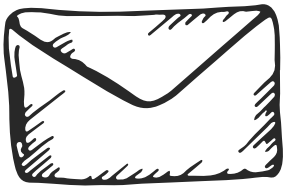

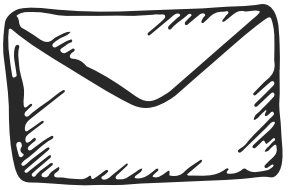

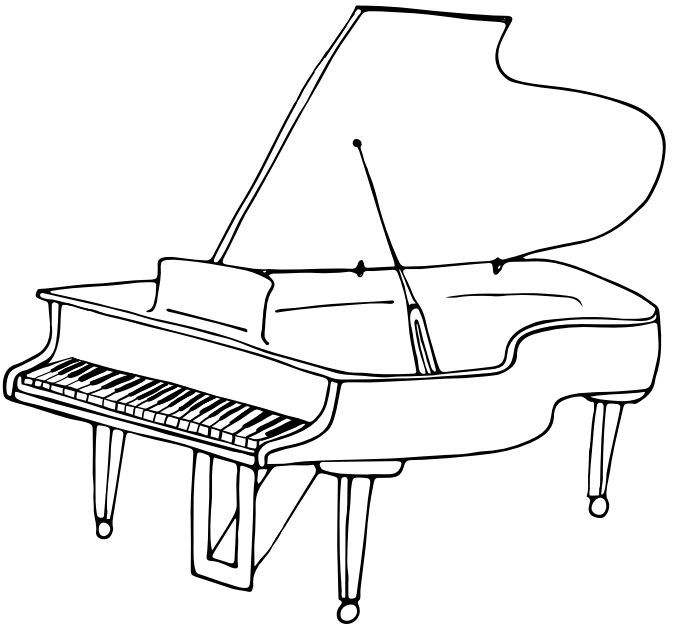

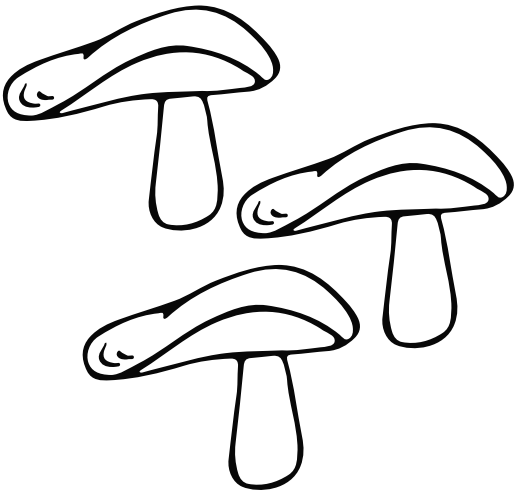

- Вспомни и повтори, как пишется цифра 2. Тебе помогут пунктирные линии и опорные точки.

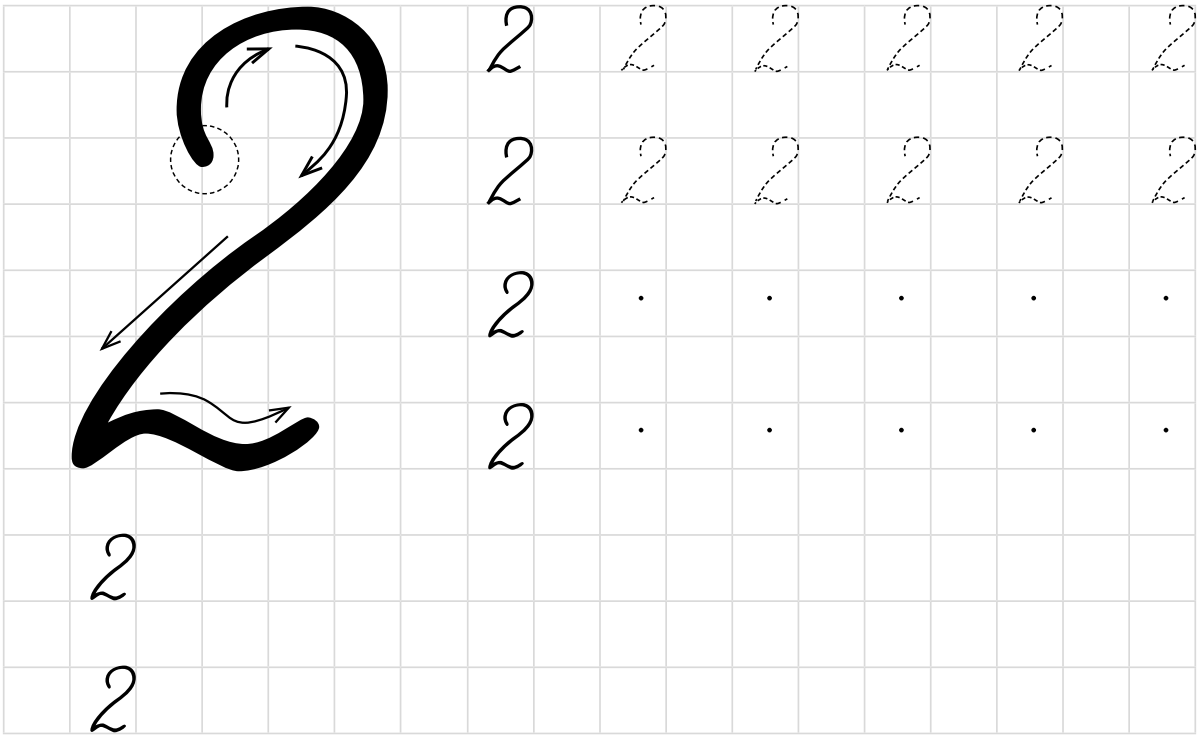

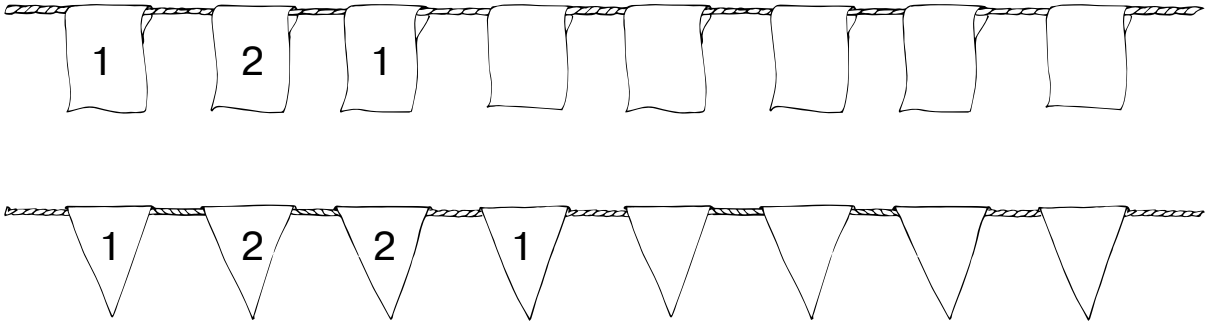

- Продолжи ряды цифр на флажках. Раскрась все флажки с цифрой 1 красным, а все флажки с цифрой 2 — жёлтым.

- Ответь на вопросы:
  Сколько у тебя глаз?
  Сколько у тебя ушей?
  Сколько у тебя рук?
  Сколько у тебя носов?

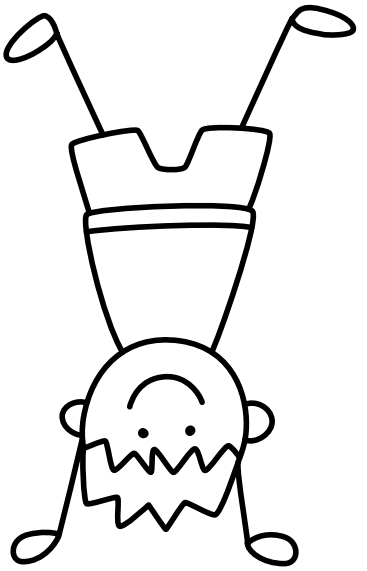

- Найди пары динозавров.

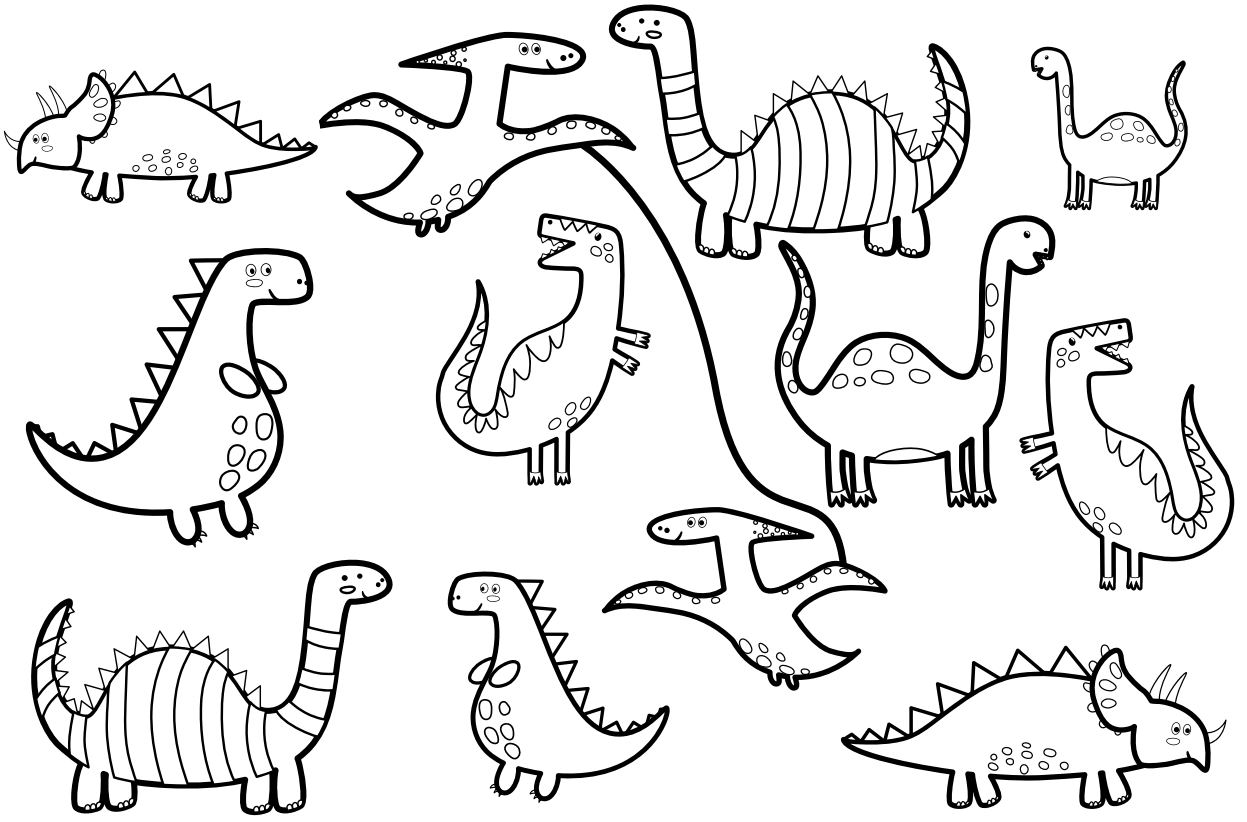

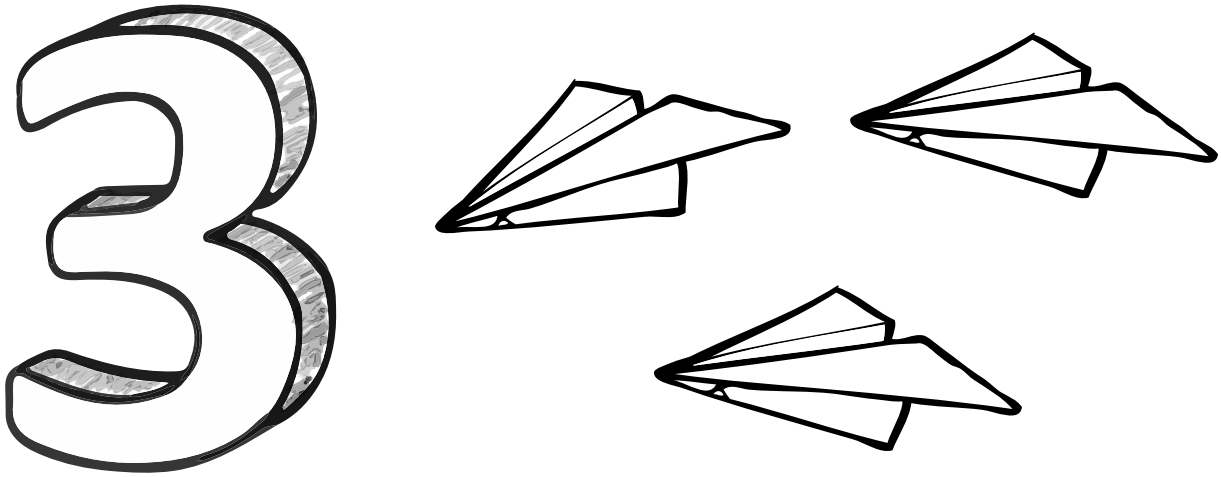

- Научись писать цифру 3. Следуй указаниям стрелочек.

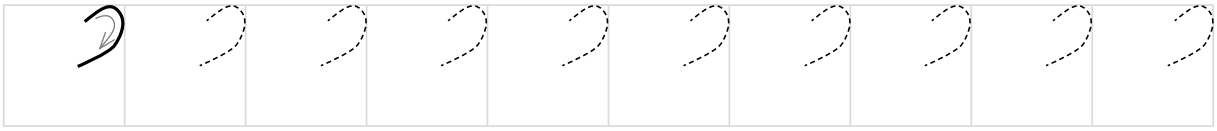

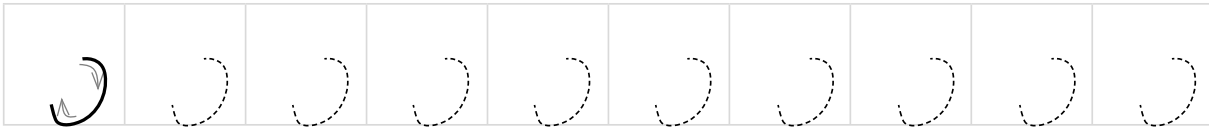

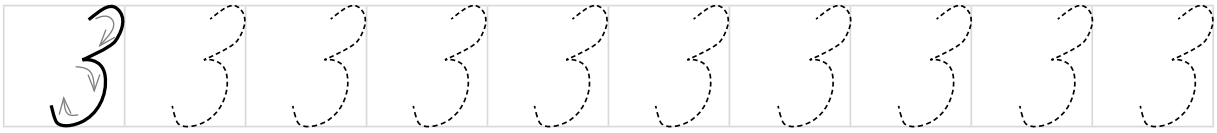

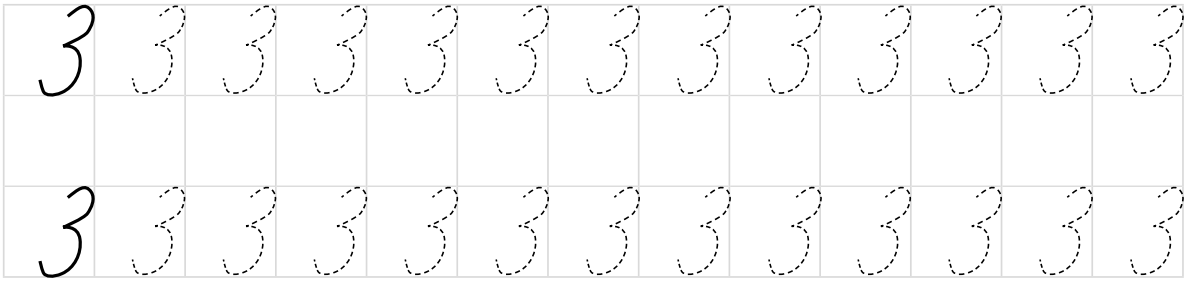

- Каких предметов на странице по три? Соедини картинки с цифрой и раскрась.

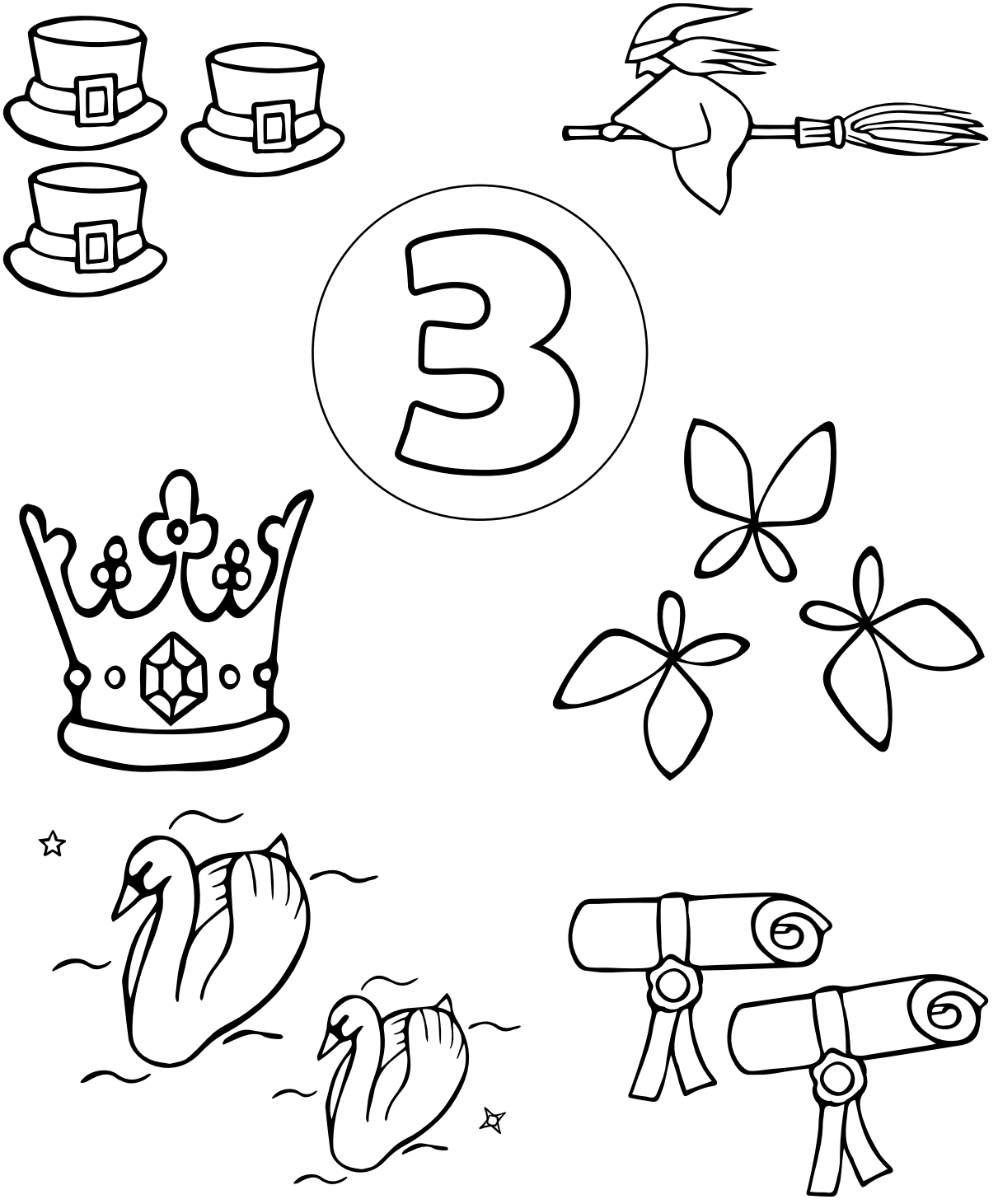

- Вспомни и повтори, как пишется цифра 3. Тебе помогут пунктирные линии и опорные точки.

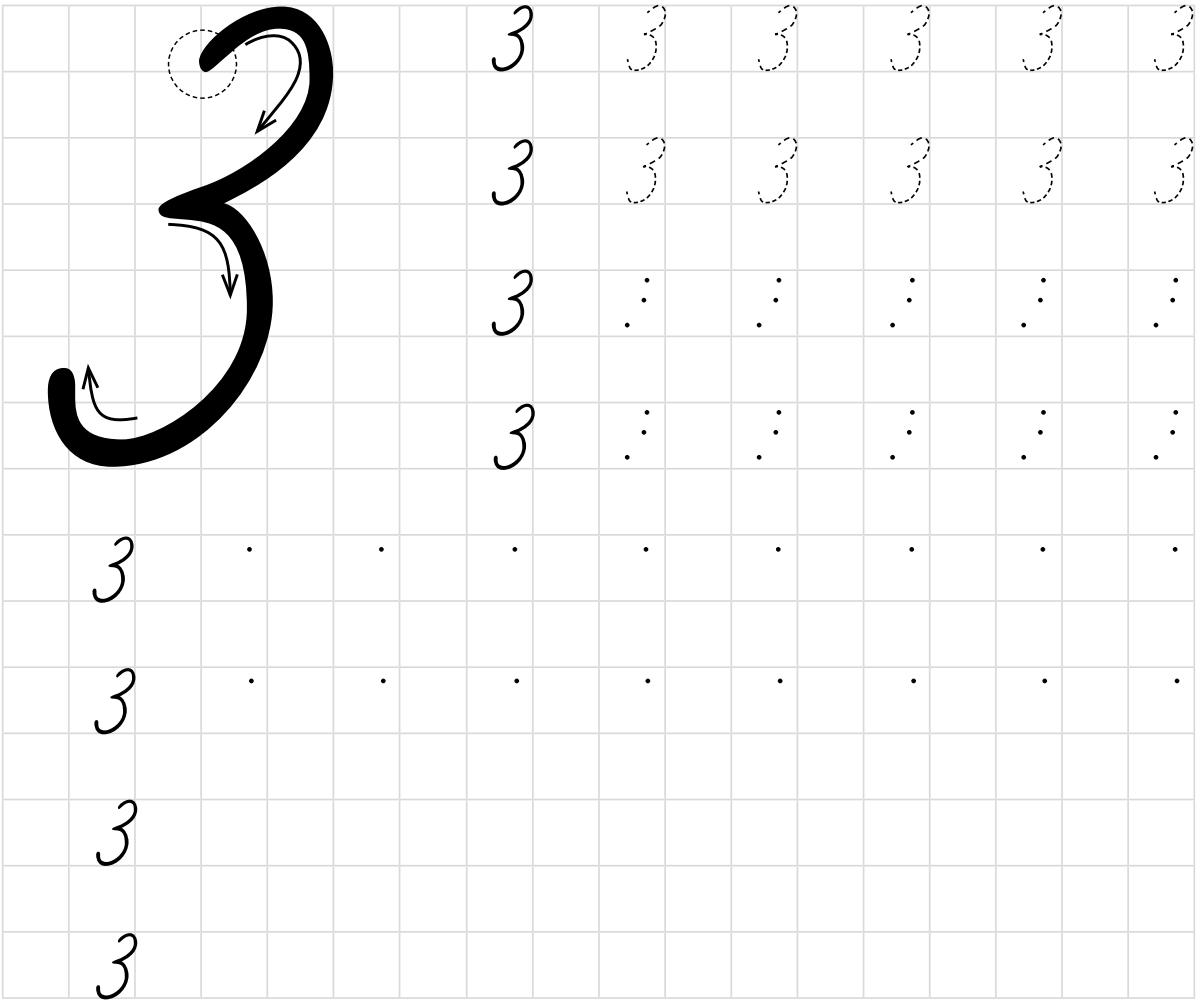

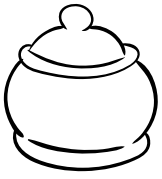

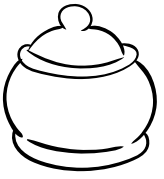

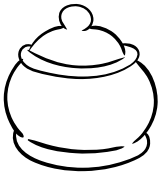

- На столе стояло три горшочка: жёлтый, зелёный и синий. Известно, что самый левый горшочек был не жёлтый, а посередине стоял синий горшочек. Раскрась горшочки правильно.

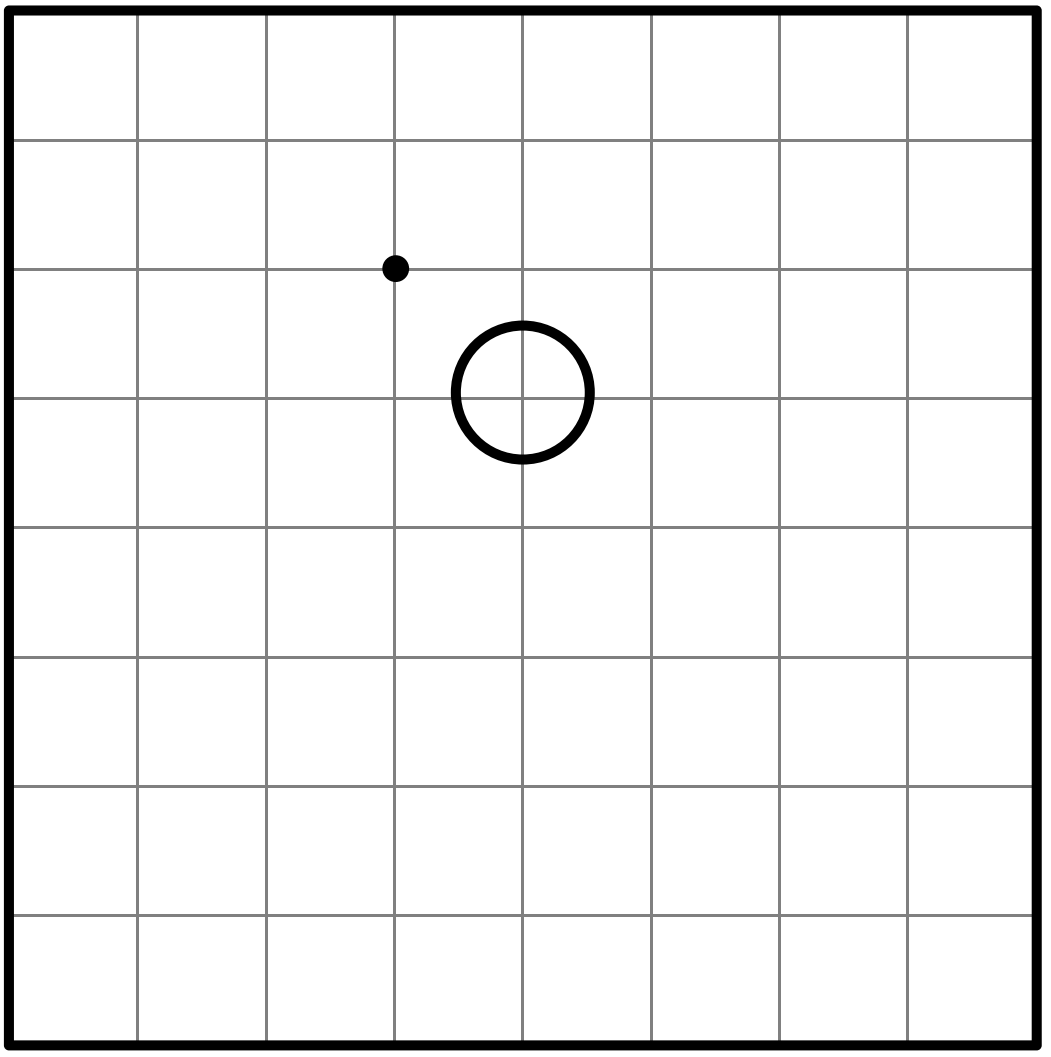

- Графический диктант. Поставь карандаш на точку и рисуй линии так, как указано в задании. Что у тебя получилось? Дополни картинку и раскрась.

От точки:
1 клеточка ↗, 1 клеточка ↘, 3 клеточки ↓, 1 клеточка ↘, 1 клеточка ↓, 1 клеточка ↖, 2 клеточки ←, 1 клеточка ↙, 1 клеточка ↑, 1 клеточка ↗, 3 клеточки ↑.